تم تحميل وعرض المادة من

منهجي
mnhaji.com

موقع منهجي منصة تعليمية توفر كل ما يحتاجه المعلم
والطالب من حلول الكتب الدراسية وشرح للدروس
بأسلوب مبسط لكافة المراحل التعليمية وتوازيع
المناهج وتحاضير وملخصات ونماذج اختبارات وأوراق
عمل جاهزة للطباعة والتحميل بشكل مجاني

حمل تطبيق منهجي ليصلك كل جديد

EXPLORE IT ON AppGallery
GET IT ON Google Play
Download on the App Store

المملكة العربية السعودية

وزارة التعليم

الإدارة العامة للتعليم بمنطقة .....

ملزمة وأوراق عمل مادة العلوم

الصف الاول الابتدائي

الفصل الدراسي الأول

الاســـــم : .....

الفصل : .....

العلوم

سكرة الشمري

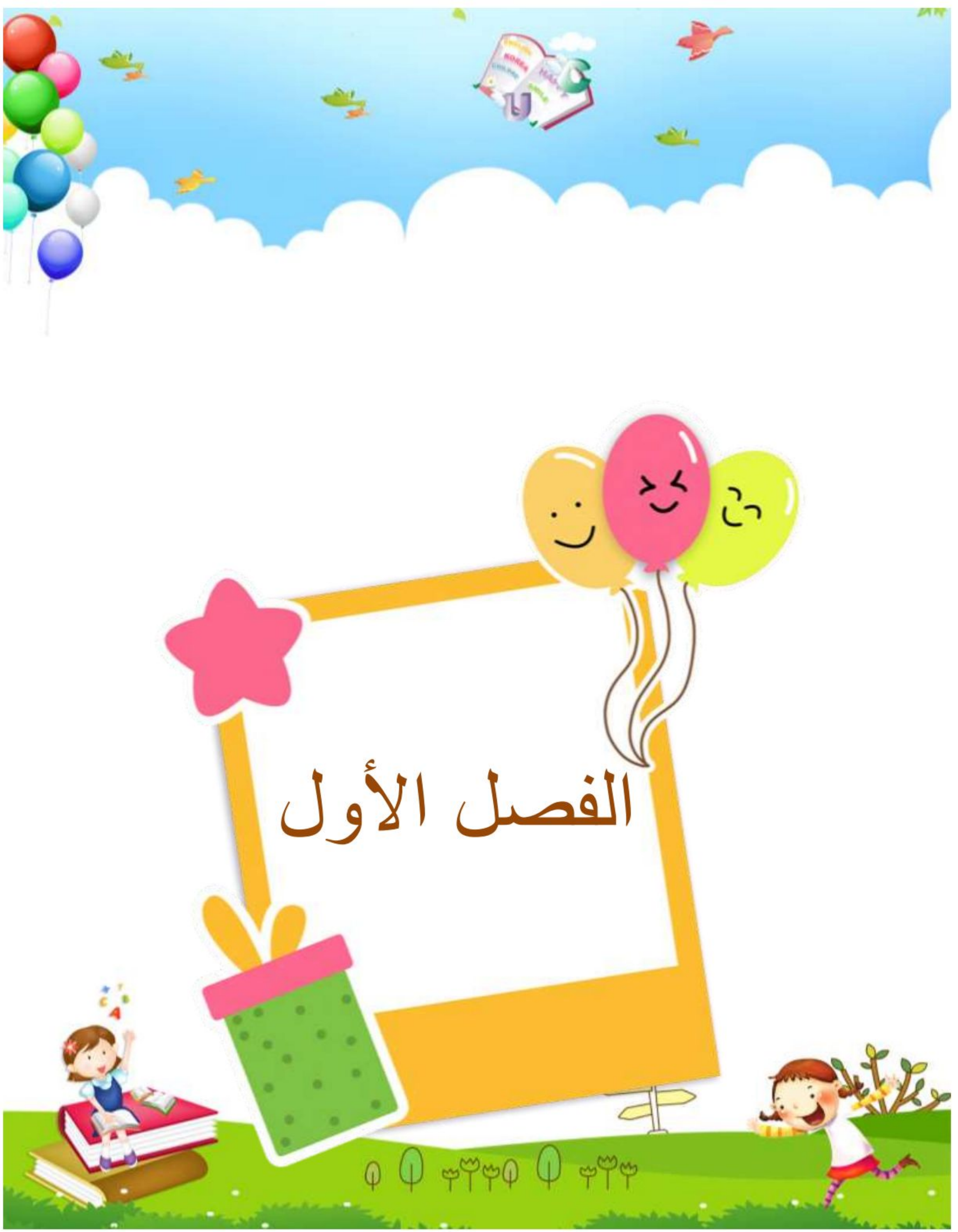
الفصل الأول

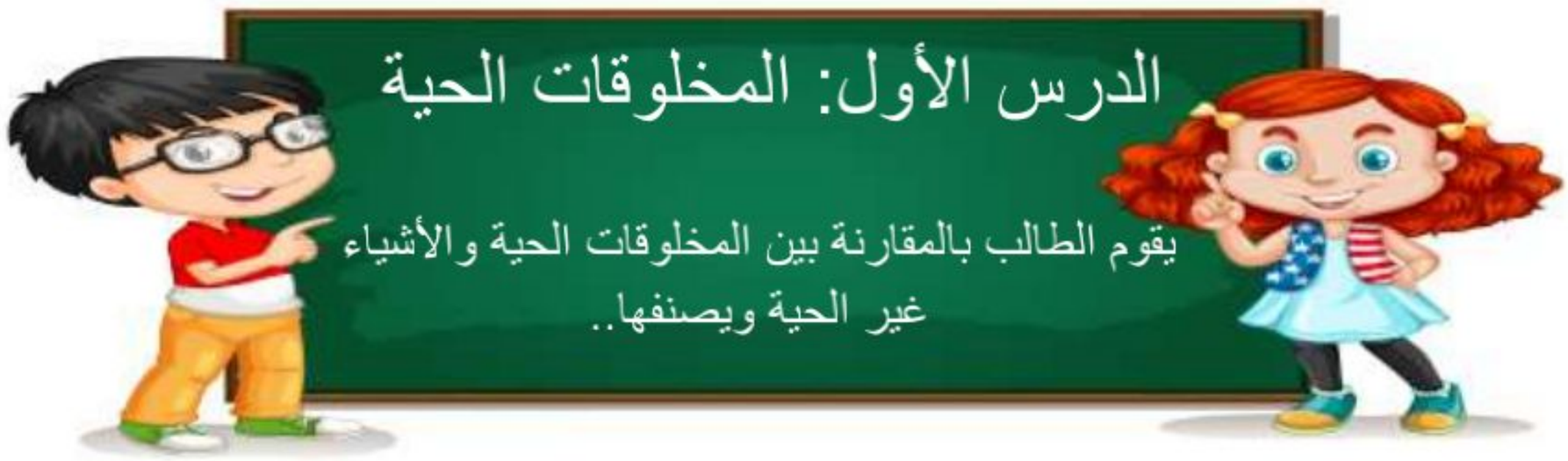

-أحوط المخلوقات الحية باللون الأزرق و الاشياء الغير حية باللون الأحمر:

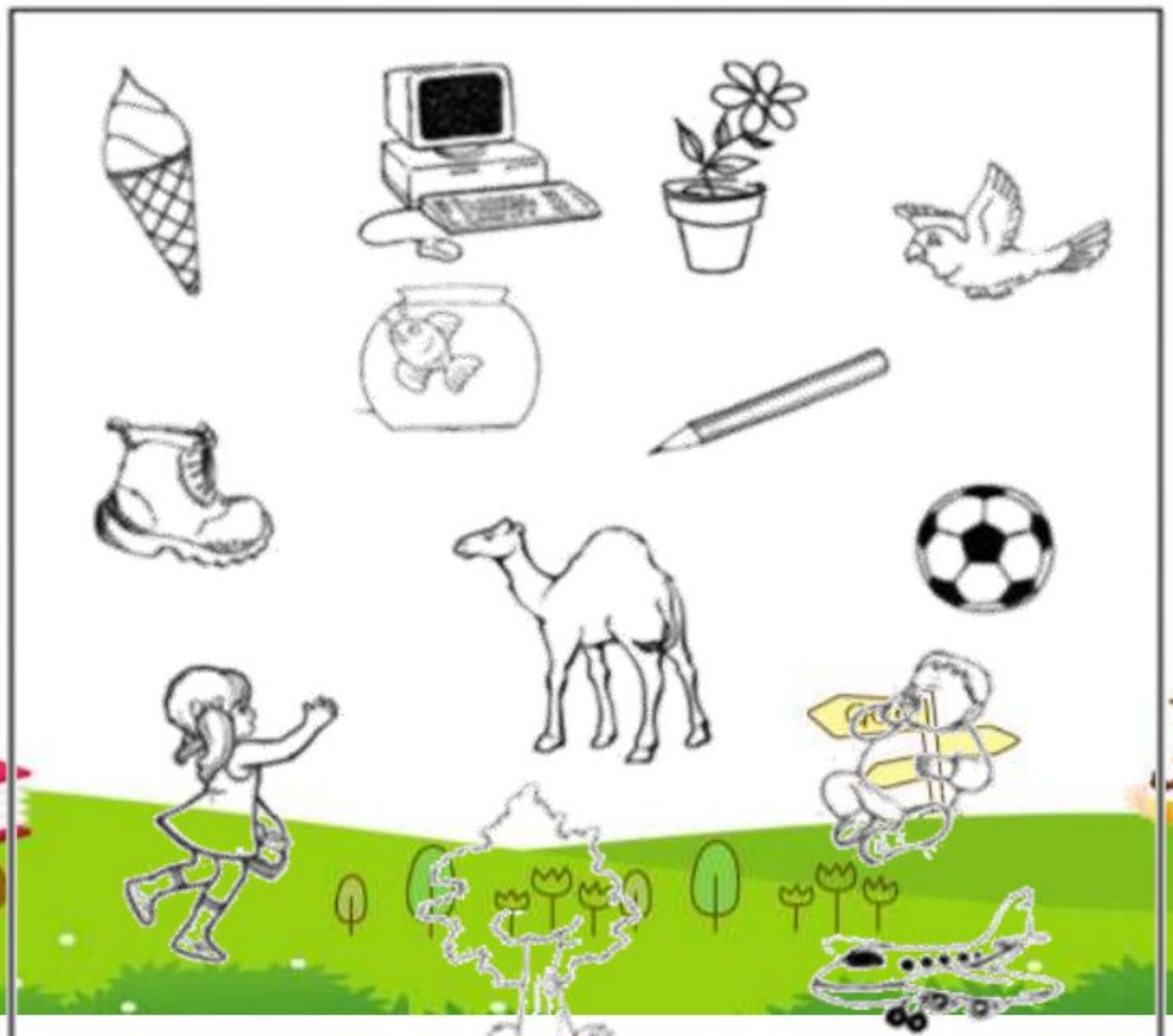

تعرف إلى الكائنات الحية

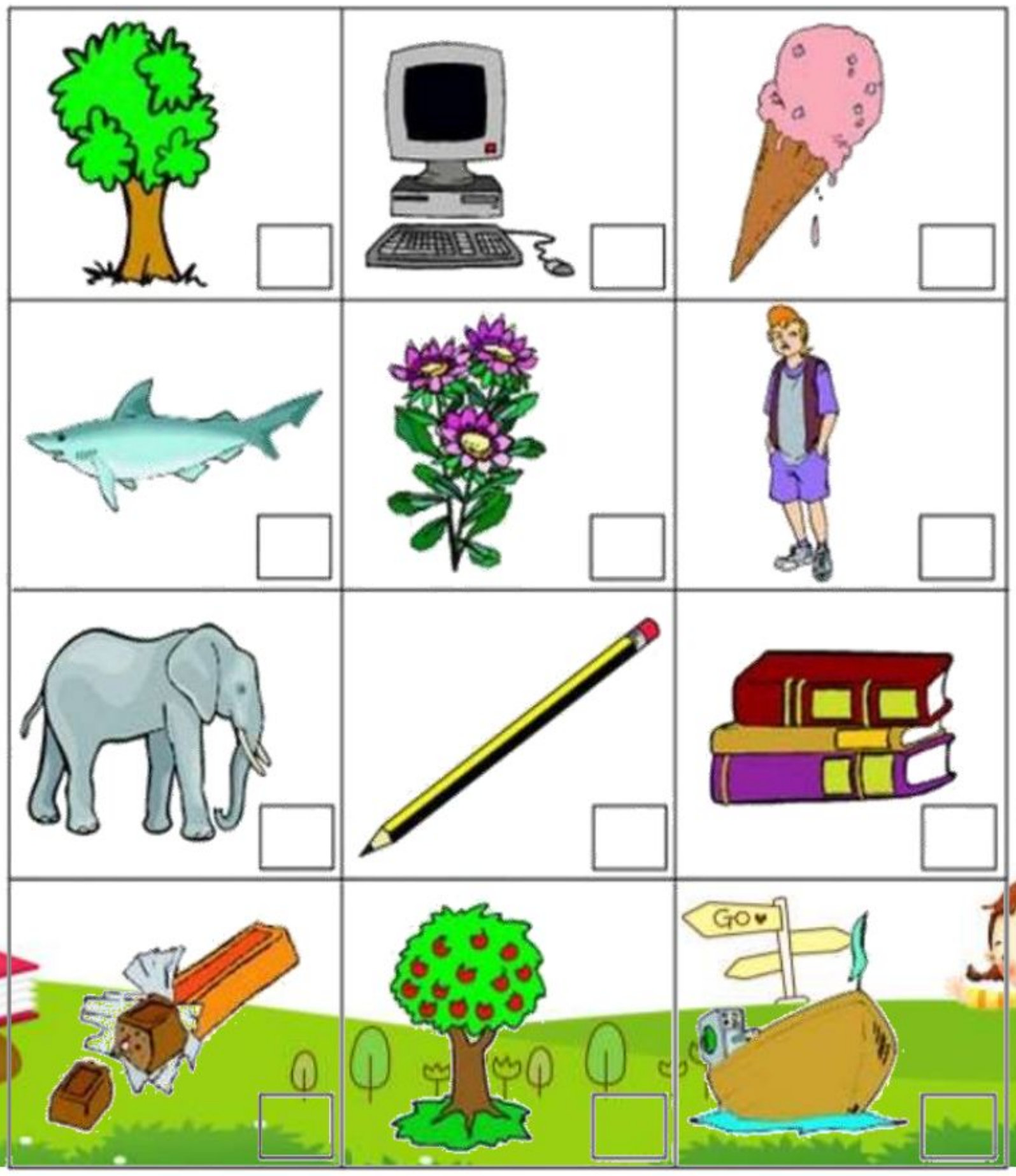

اختر الكائن الحي:

الدرس الأول : المخلوقات الحية ٢

اختر الجواب الصحيح:

١) كل مما يلي عبارة عن مخلوق حي إلا:

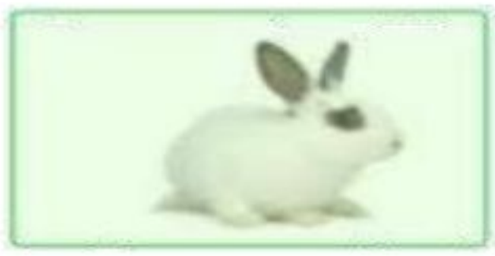
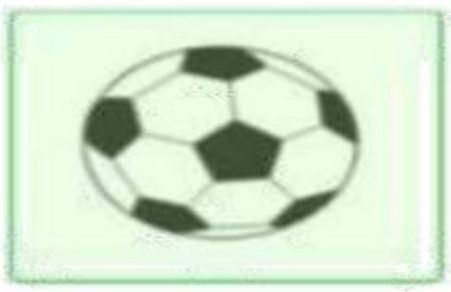
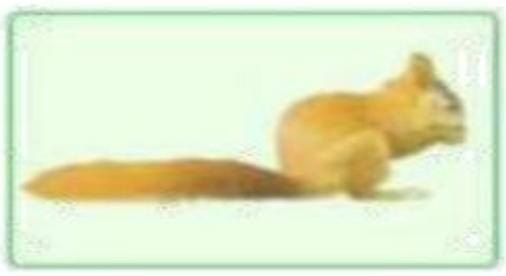

٢) أي مما يلي مخلوق حي:

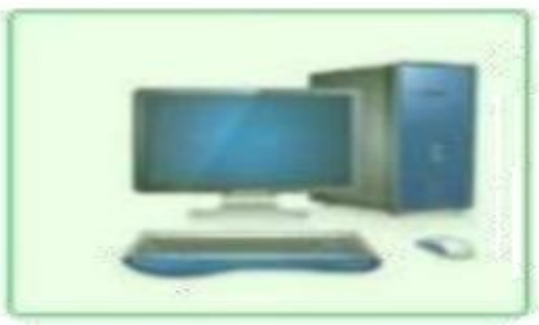
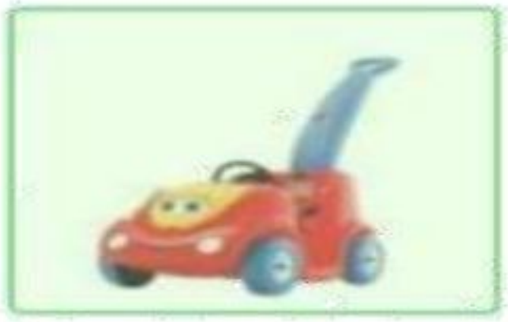
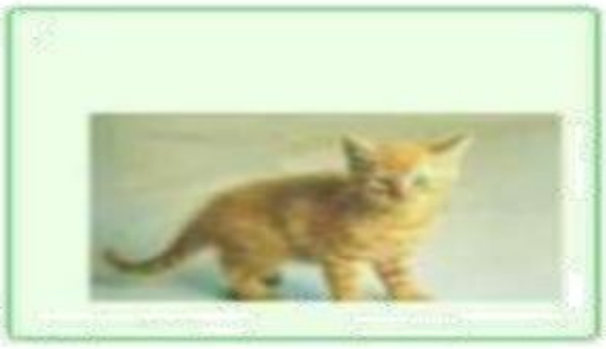

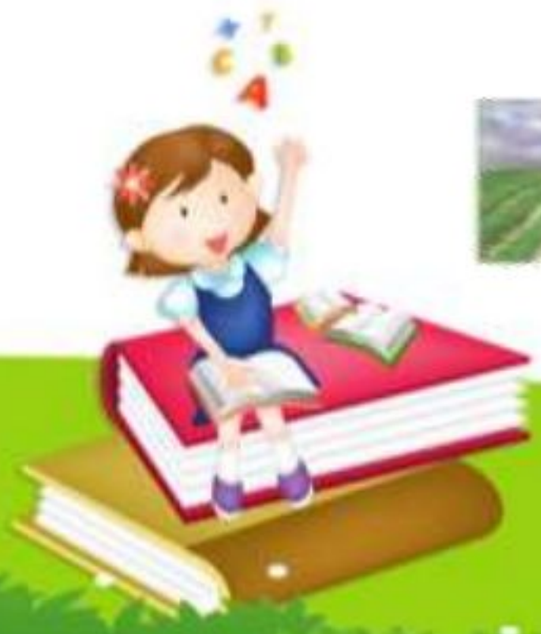

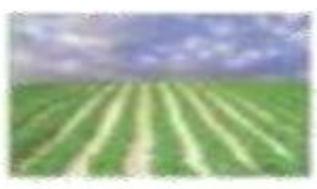

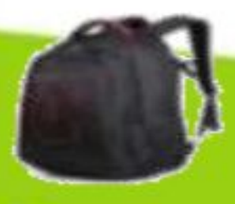

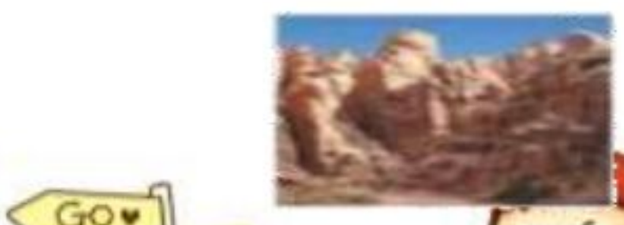

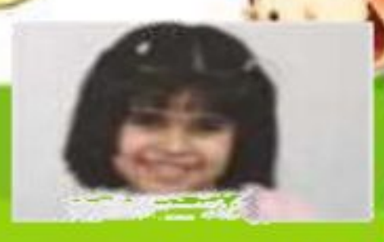

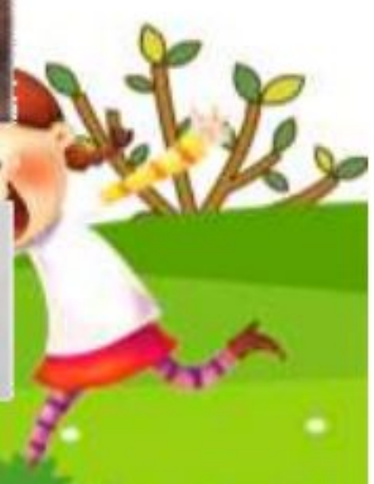

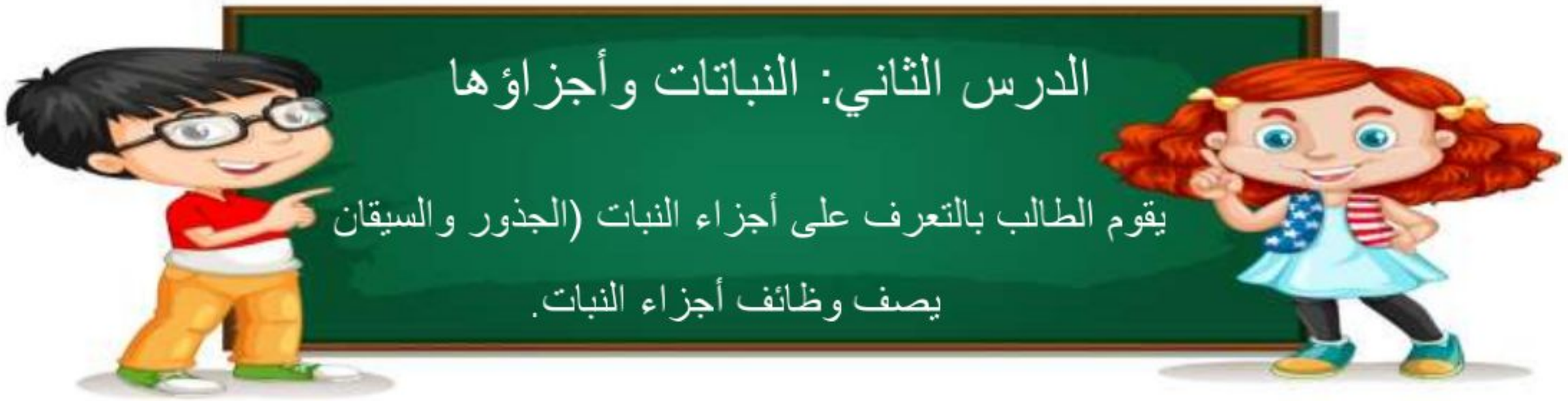

صل كل صورة بما يُناسبها:

كائن حي

شيء غير حي

اصل المفردات في مكانها الصحيح :

الجذور	الأوراق	الساق	الأزهار

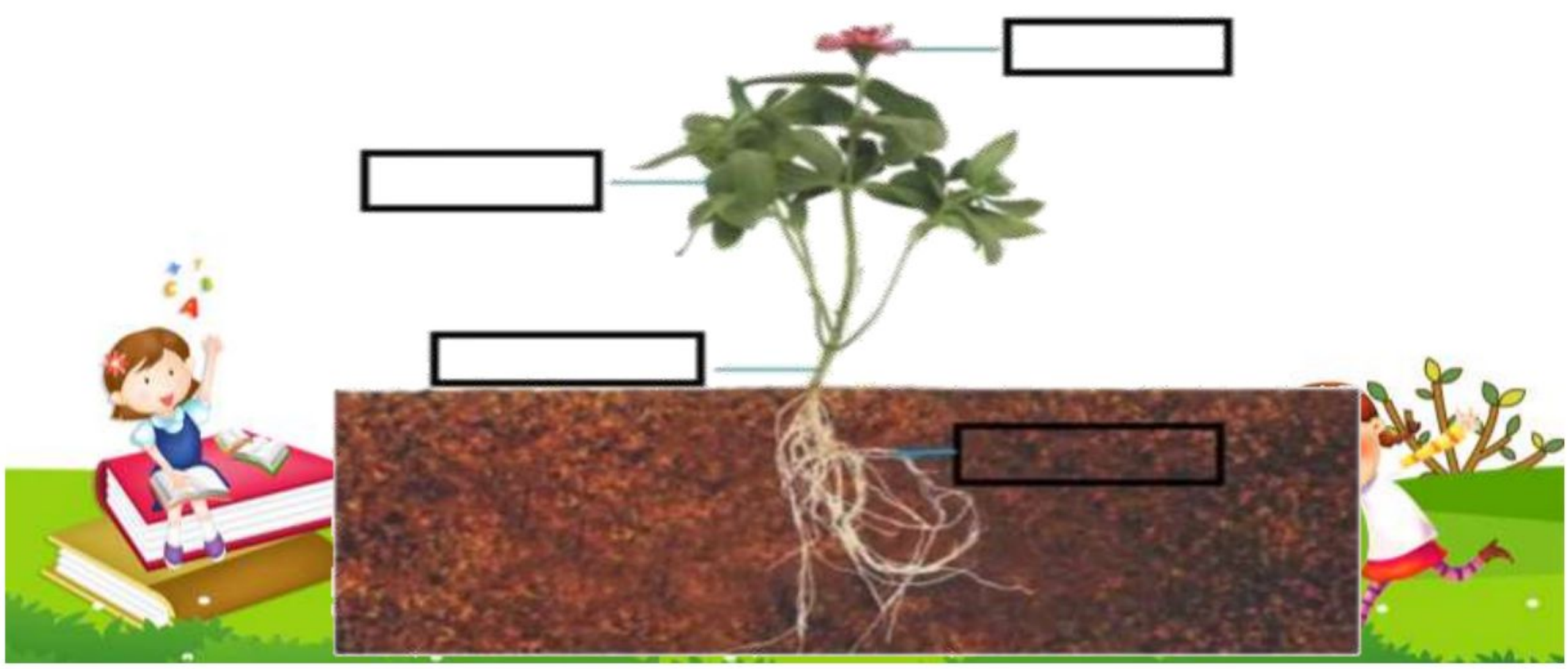

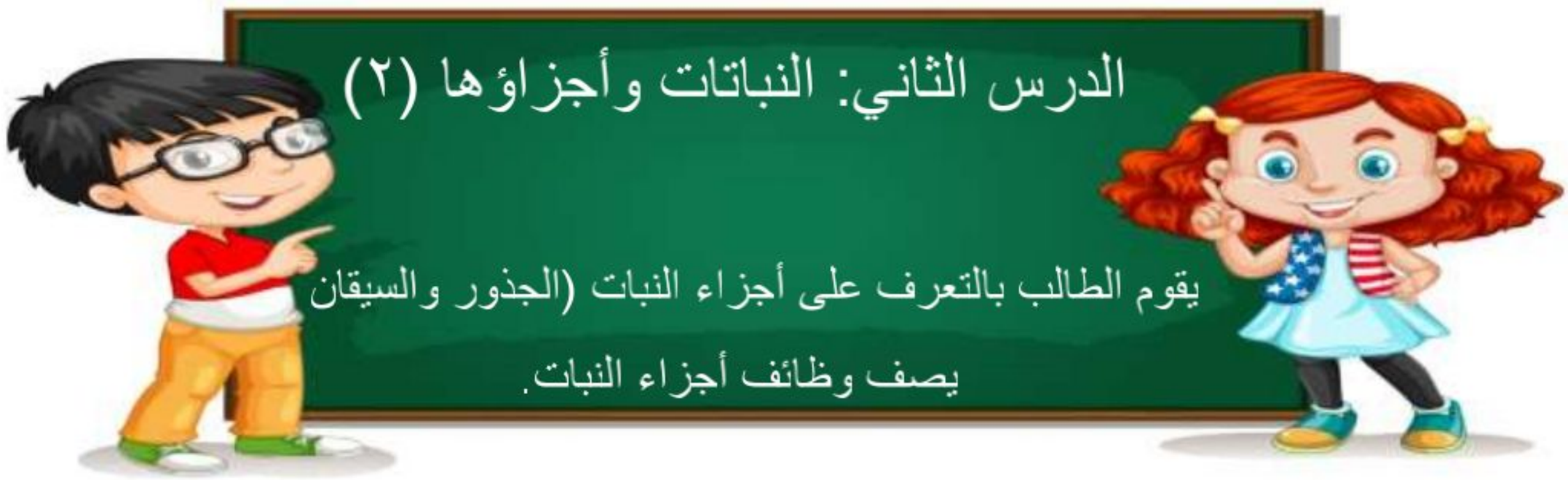

صل كل صورة بما يُناسبها:

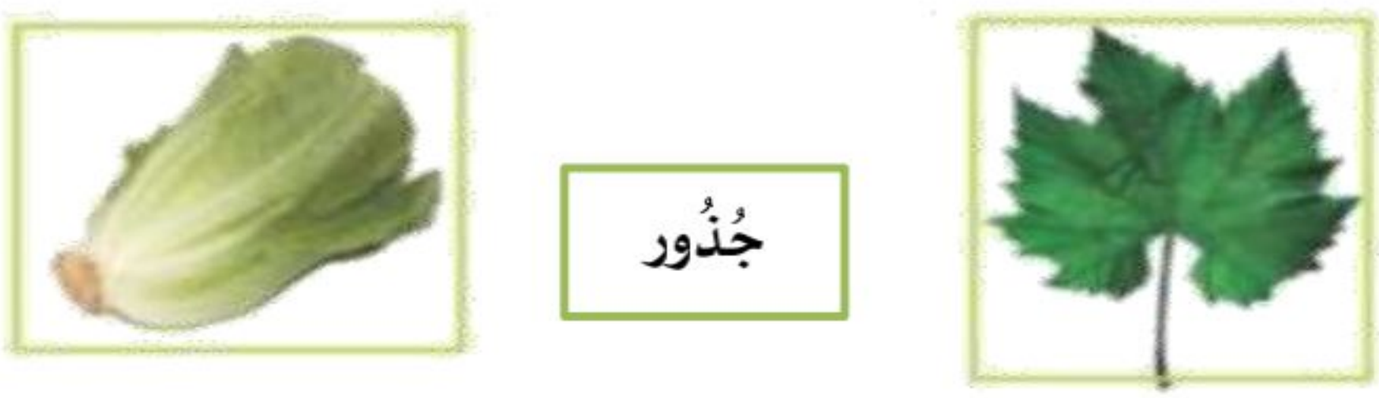

جُذُور

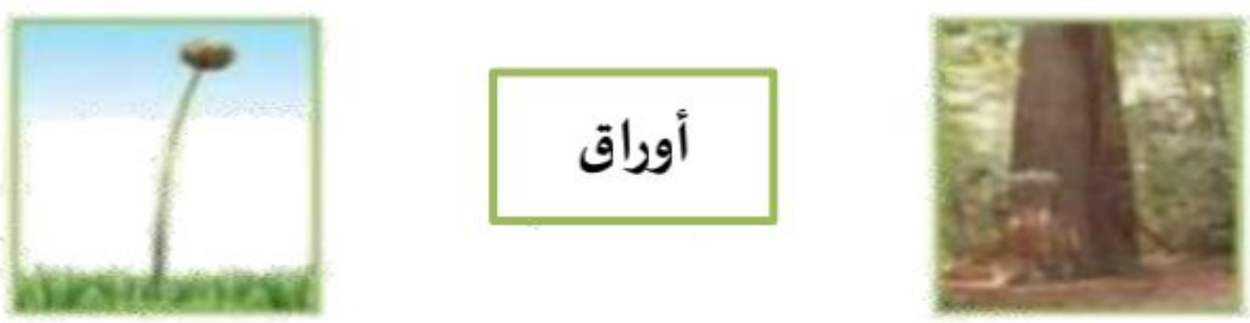

أوراق

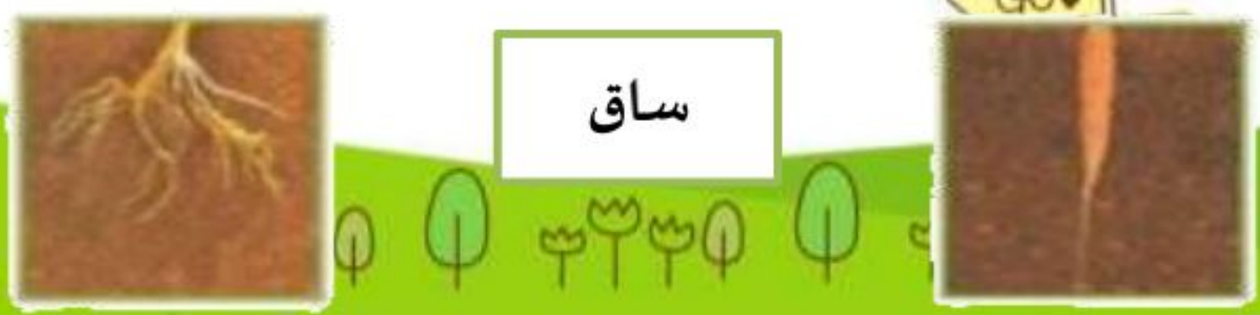

ساق

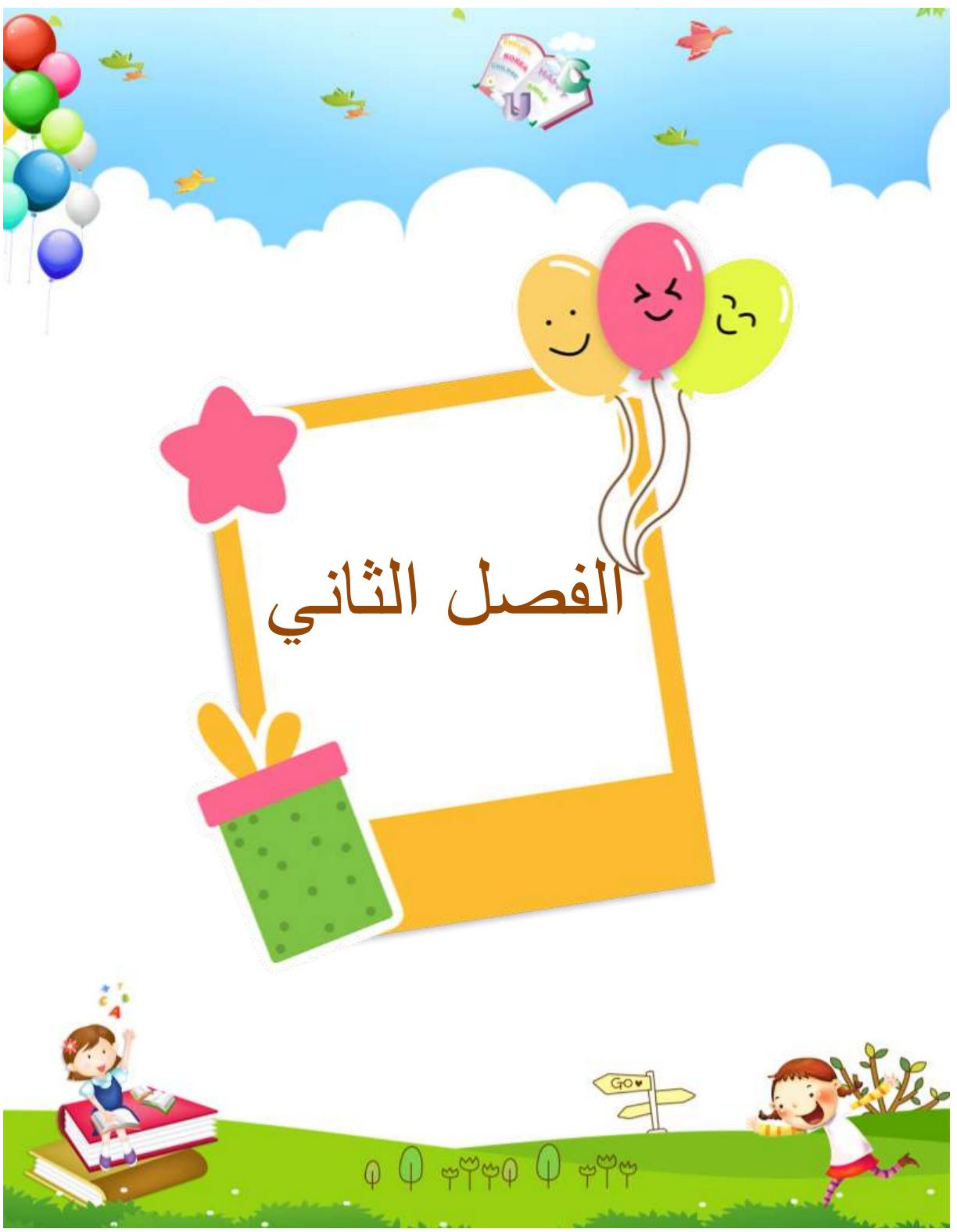
الفصل الثاني
GO

الدرس الثالث: نمو النباتات

يوضح أهمية الثمار والأزهار للنباتات

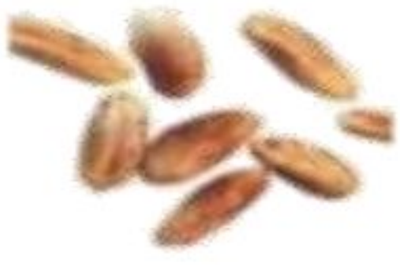

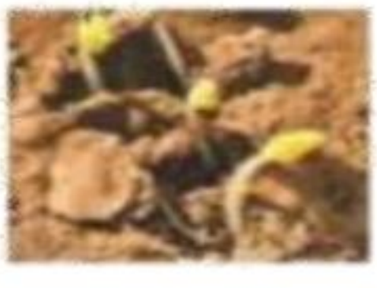

صل بين الصورة والكلمة المناسبة لها:

الثمرة

البادرة

البذور

الزهرة

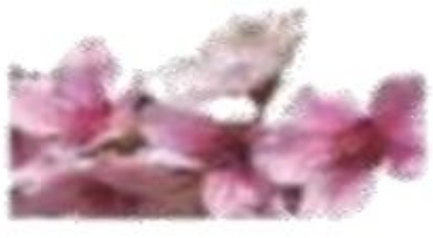

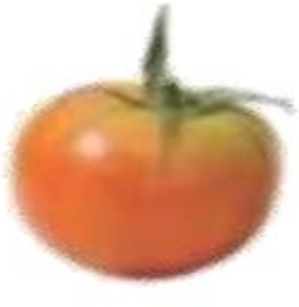

ضع علامة (صح) أمام العبارة:

١.جزء النبات الذي يحمي البذور

٢. تنبُت البذرة ثم تنمو وتكون

٣. جزء النبات الذي ينبُت، ثم ينمو ليصير نباتاً جديداً

صل كل مرحلة من مراحل حياة نبات الفاصولياء بالرقم المناسب:

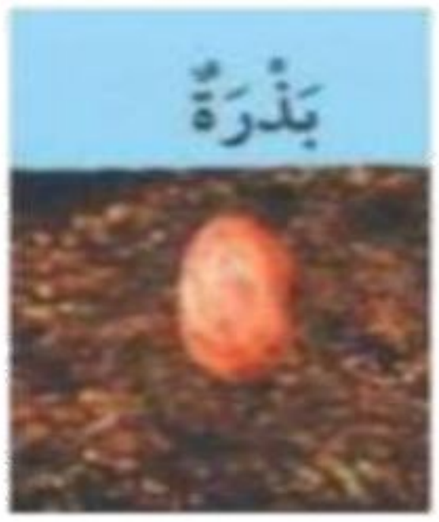

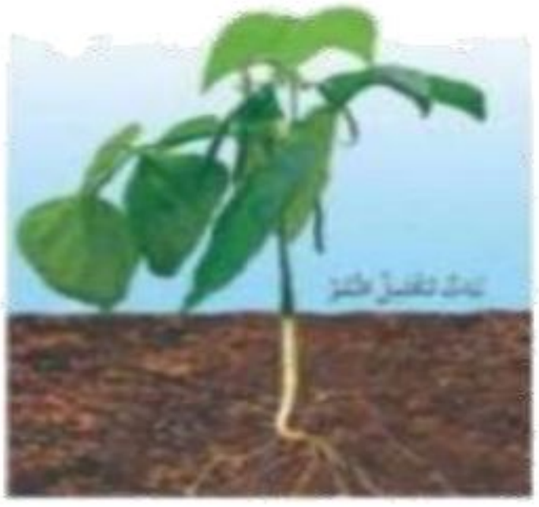

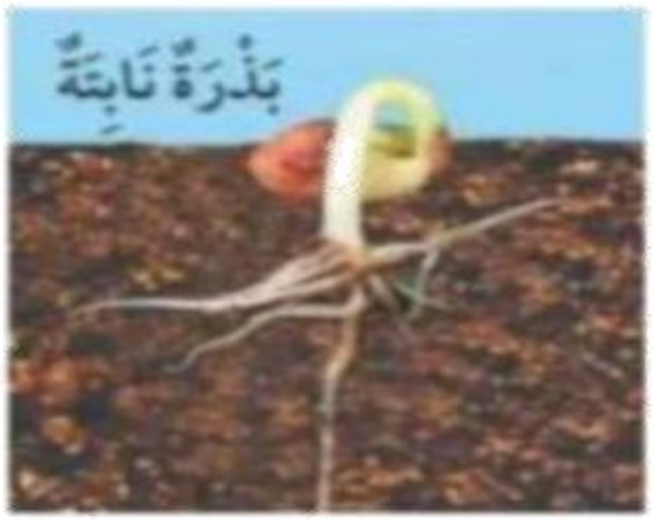

1 2 3 4 5

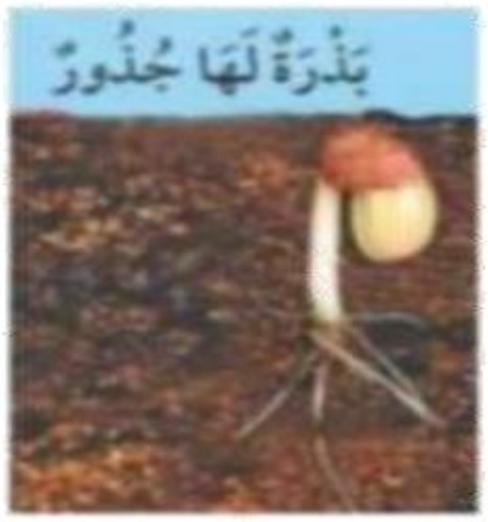

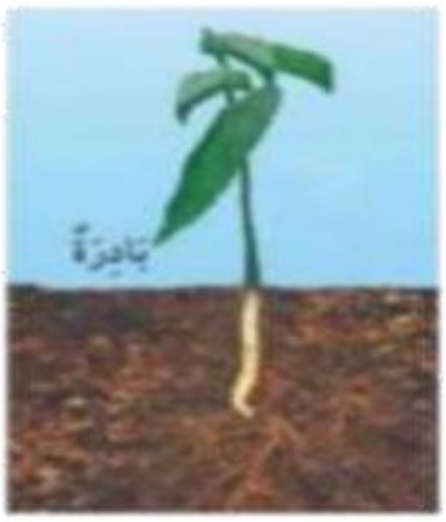

هيا يا صغيري رتب مراحل نمو النبات

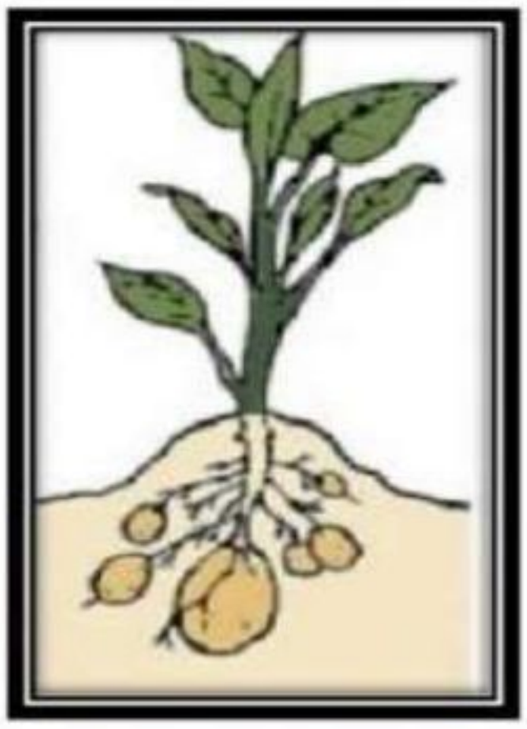

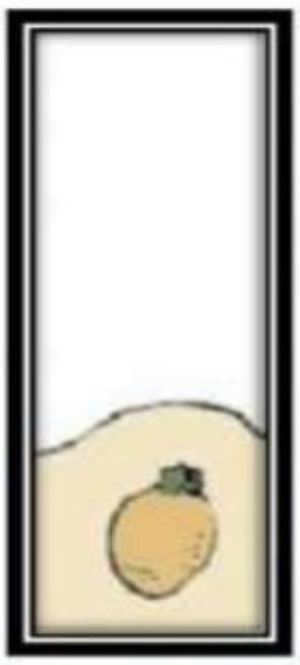

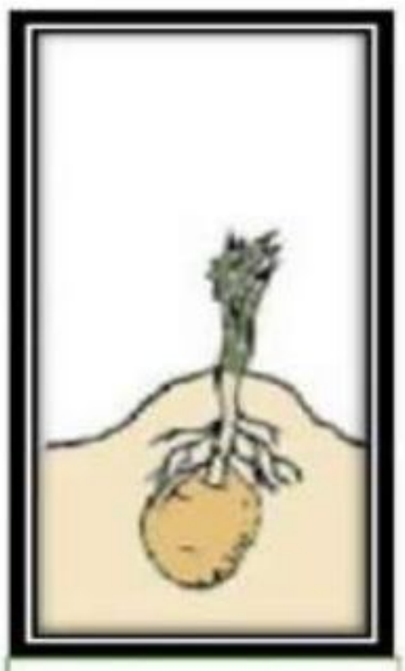

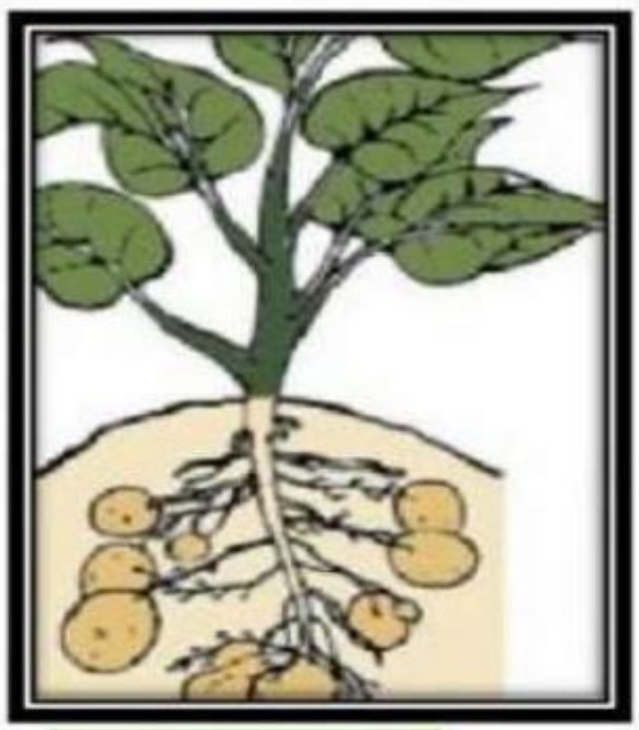

الدرس الرابع:تعيش النباتات في أماكن كثيرة

يقوم بوصف كيف يُمكن للنبات أن يعيش في أماكن كثيرة

يقوم بوصف بيئة الغابة ، وبيئة الصحراء أيضاً

اختار الإجابة الصحيحة:

١.موطن تنمو في أشجار كثيرة وطويلة (الغابة – الصحراء – البحيرة)

٢. موطن تعيش فيه الجمال (الغابة – الصحراء – البحيرة)

٣. منطقة واسعة فيها أعشاب كثيرة (الغابة - الصحراء – البحيرة)

صل بين الصورة والكلمة المناسبة لها:

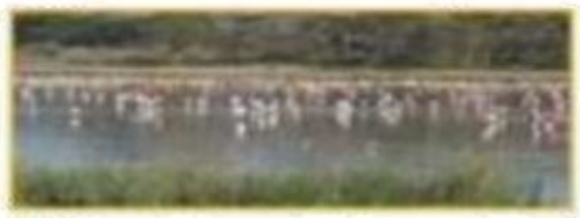

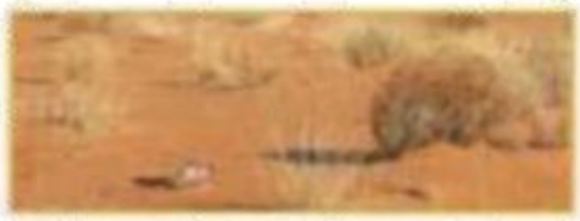

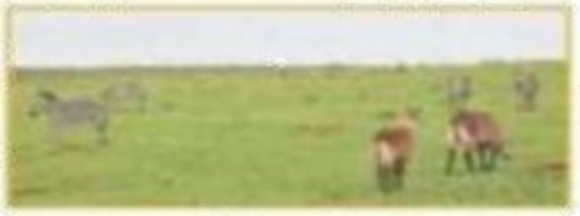

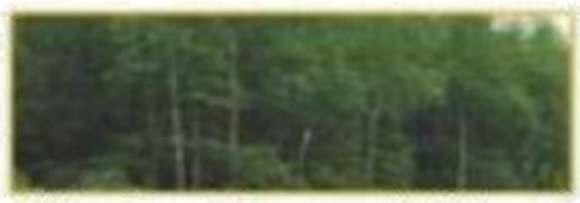

المنطقة العشبية

الغابة

البحيرة

الصحراء

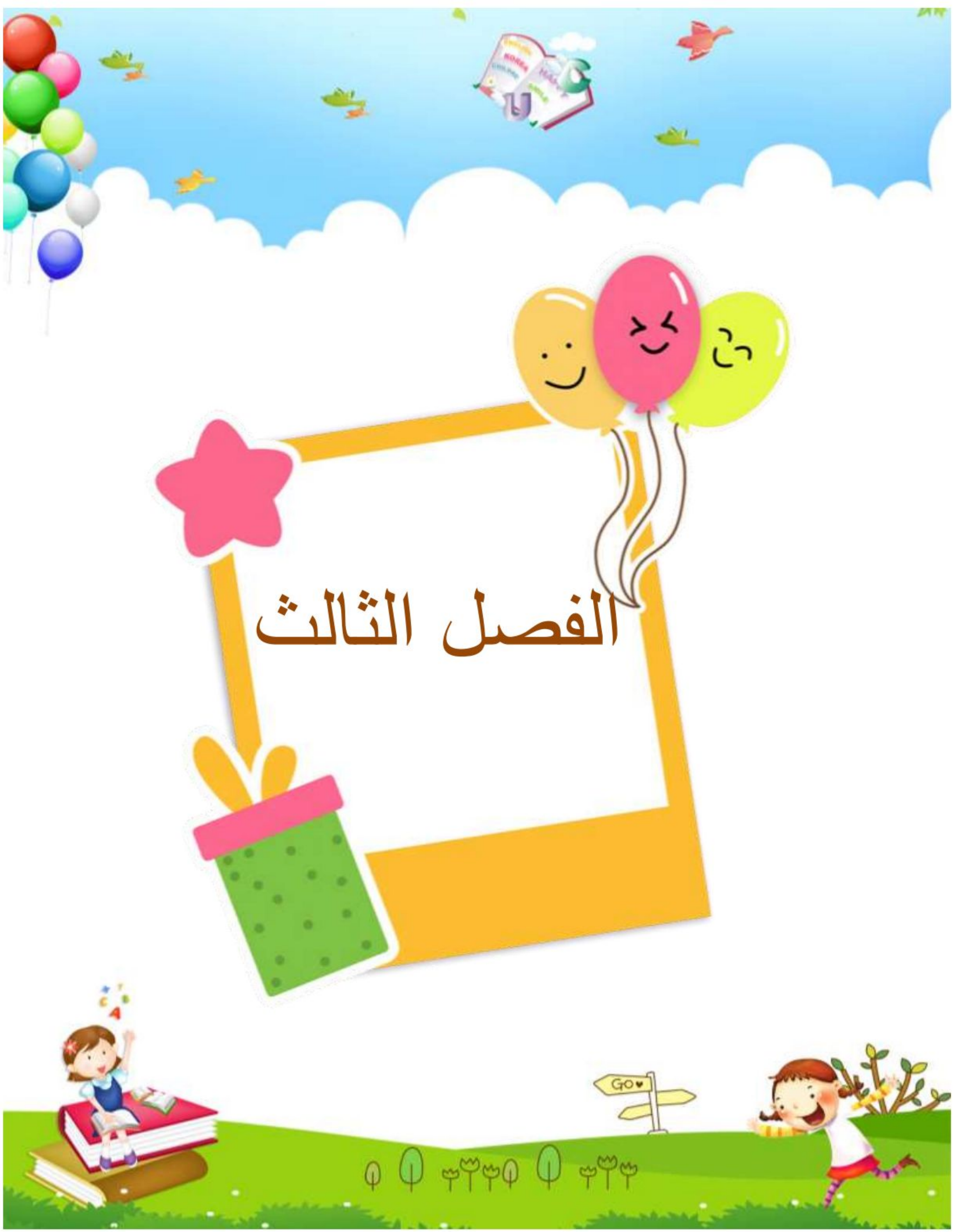
الفصل الثالث
GO

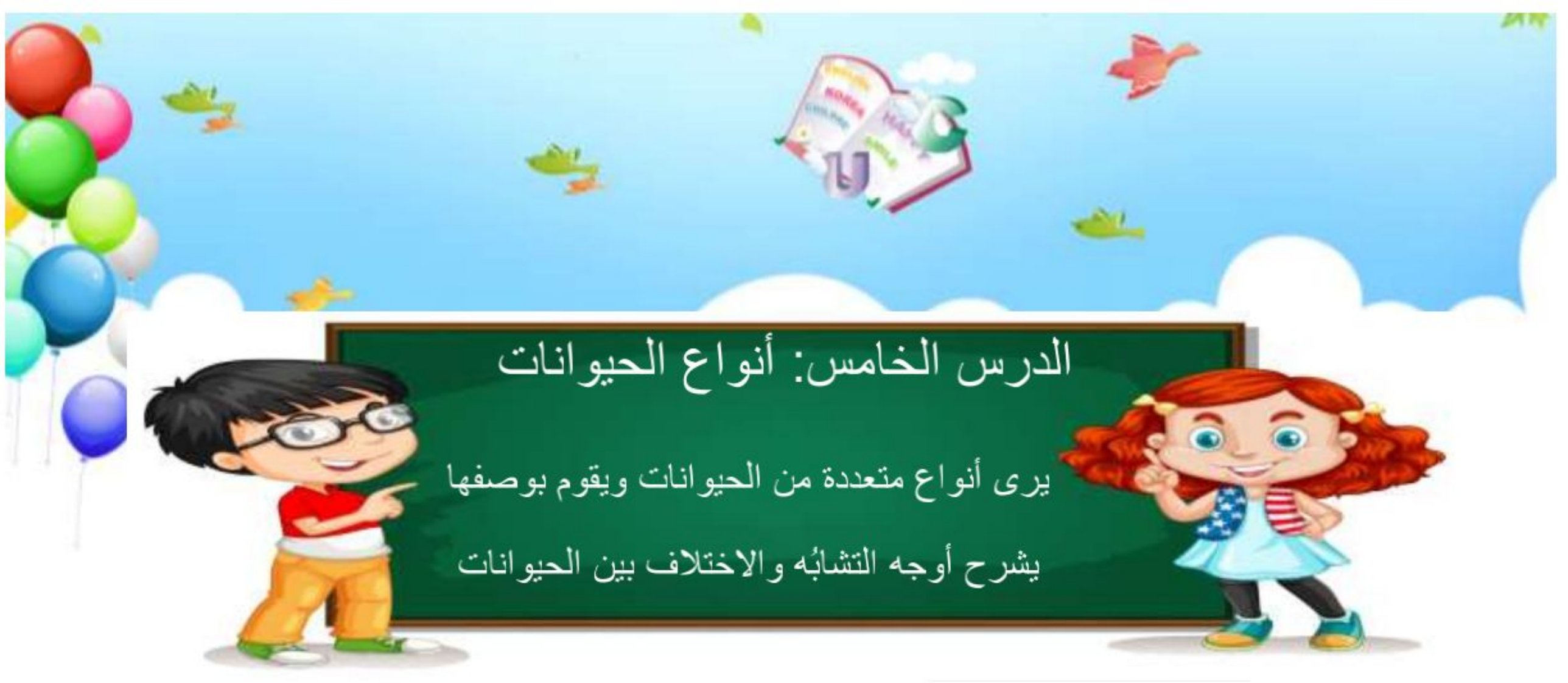

الدرس الخامس: أنواع الحيوانات

يرى أنواع متعددة من الحيوانات ويقوم بوصفها

يشرح أوجه التشابُه والاختلاف بين الحيوانات

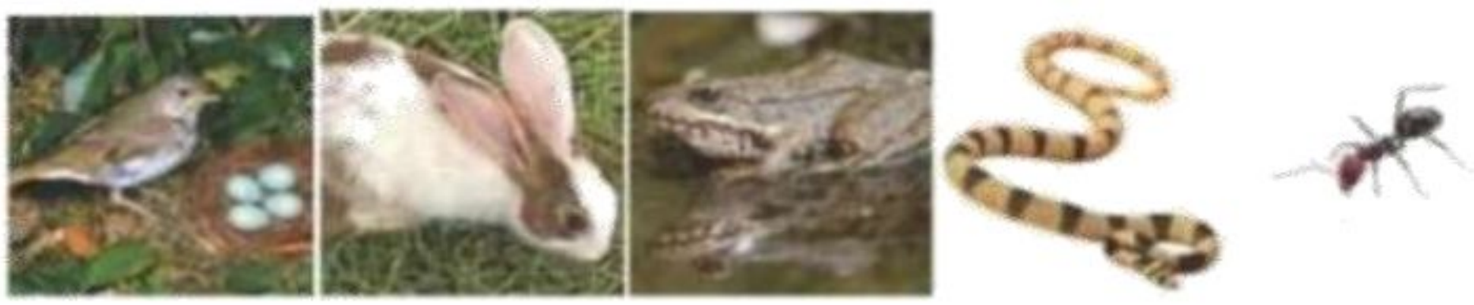

صل بين الصورة والكلمة المناسبة:

برمائي	طائر	حشرة	ثدي	زاحف

اختار الجواب الصحيح:

١. حيوانات لها زعانف تعيش في الماء. (الثدييات – الطيور – الأسماك)

٢. العناكب من الحشرات (صح – خطأ).

٣.

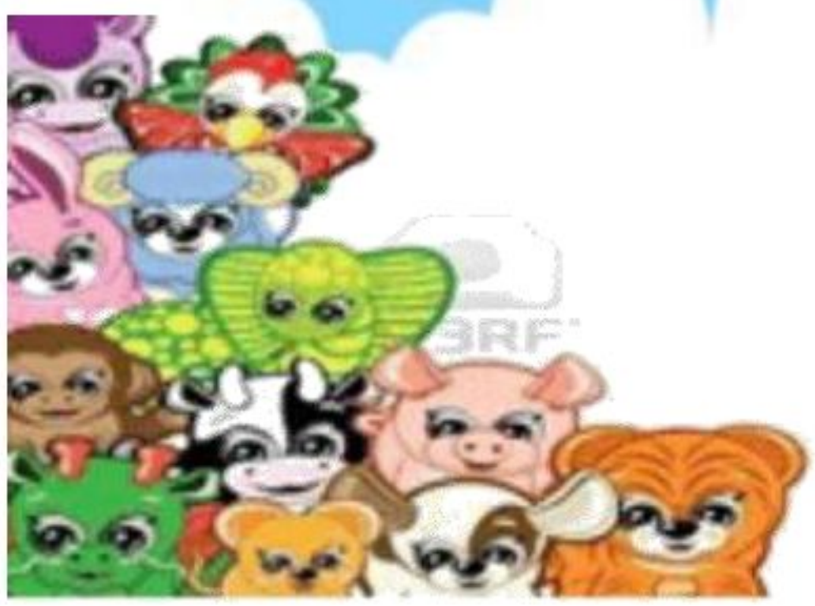

بعض الزواحف يغطي جسمها درع تحميها (صح - خطأ).

السؤال الأول ضع علامة (√) أو (X) أما العبارات التالية

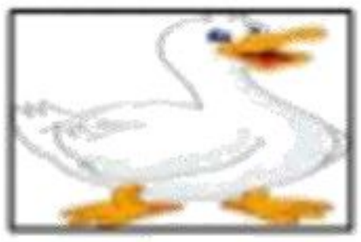

تحتاج الطيور إلي الخياشيم لتأكل ( )

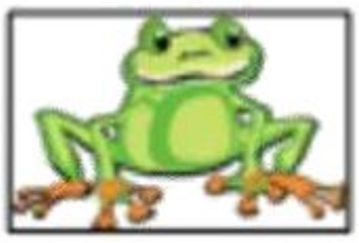

البرمائيات لها جلد ناعم ورطب ( )

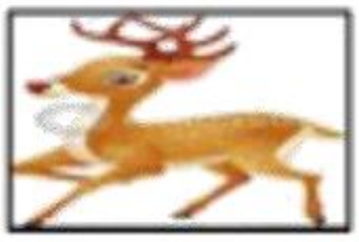

يغطي أجسام بعض الثدييات شعر ( )

السؤال الثاني : ضع دائرة حول الحيوان الذي يغطي جسمه ريش

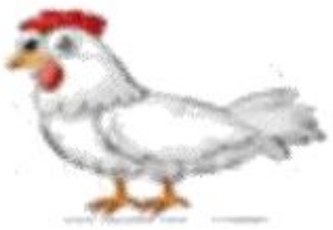

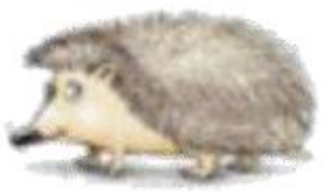

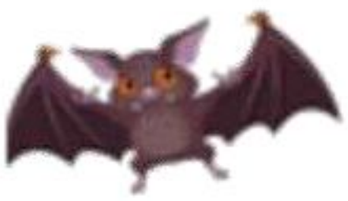

الدرس السادس: الحيوانات وحاجاتها

يستطيع الربط بين شكل أسنان الحيوان والطعام المناسب لتناوله

يستطيع تصنيف الحيوانات بناء على نوع طعامها

صل كل حيوان مع نمط غذائه:

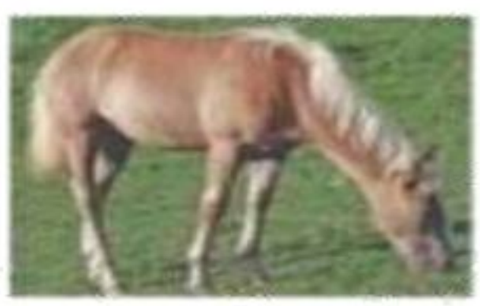

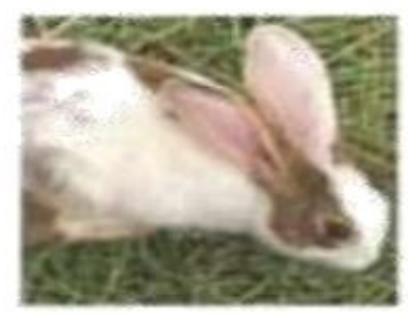

آكلات اللحوم

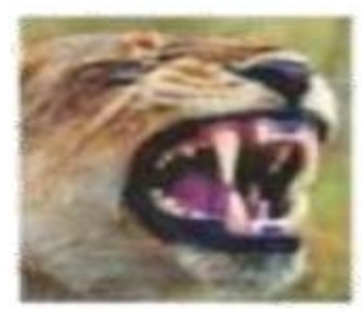

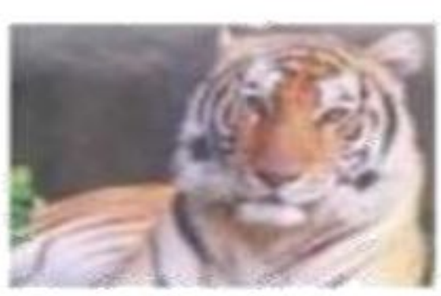

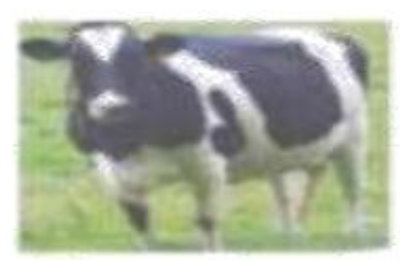

آكلات الأعشاب

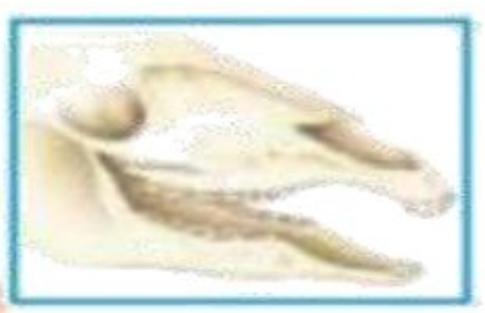

اختار الجواب الصحيح:

١. عثر أحمد على جمجمة حيوان في البرية:

تعود هذه الجمجمة لحيوان: (آكلات الأعشاب – آكلات اللحوم)

صل الحيوان مع الأسنان المناسبة له:

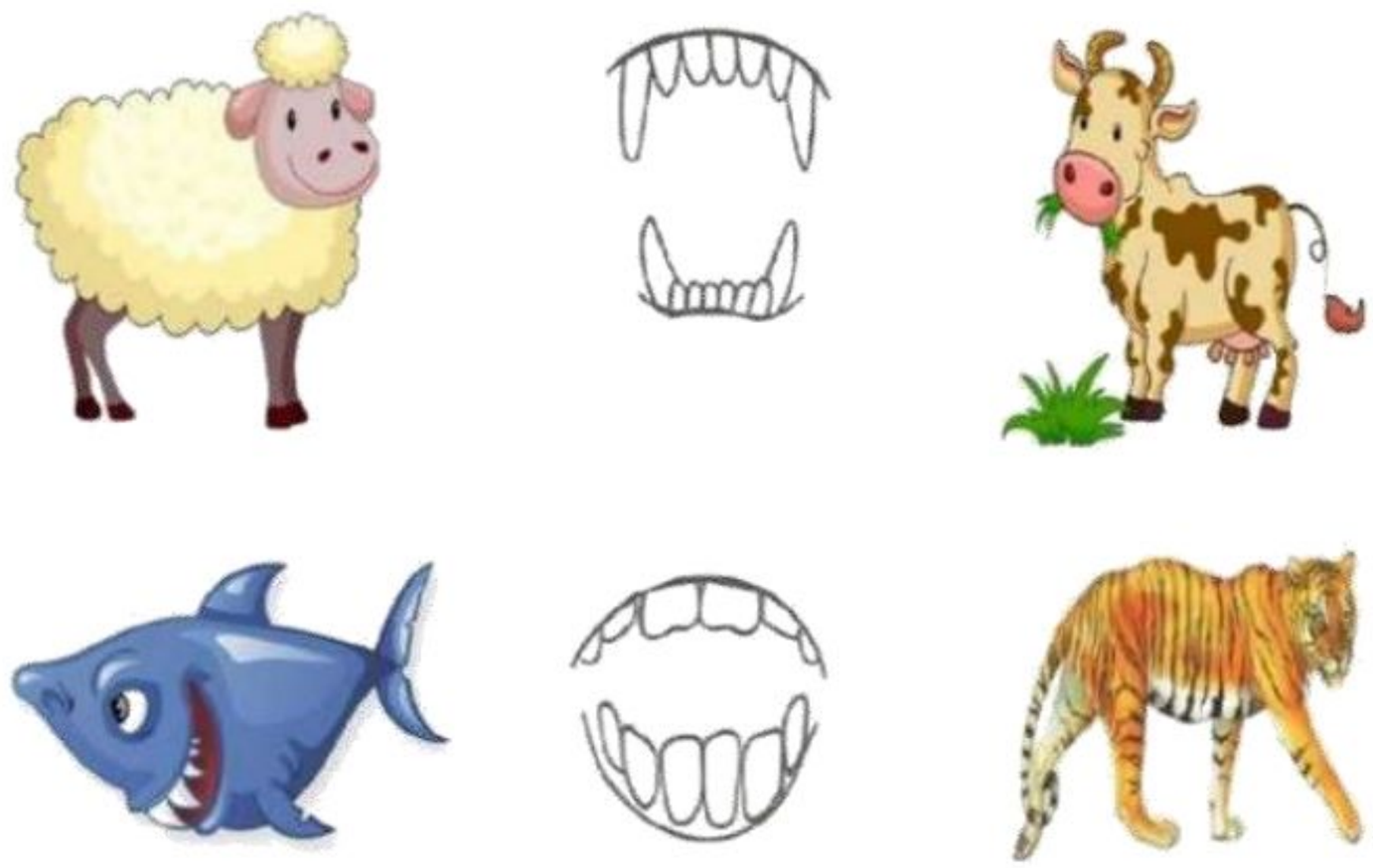

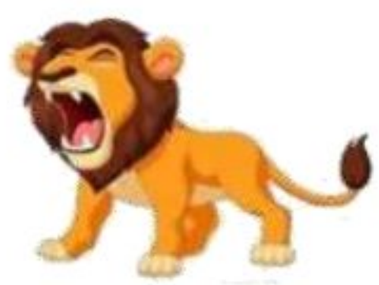

آكلات نبات

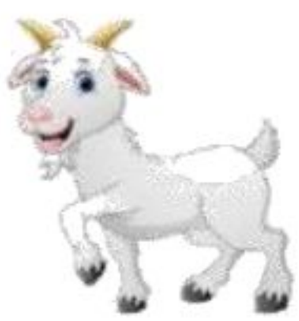

آكلات لحوم

الدرس السادس: الحيوانات وحاجاتها (٢)

يشرح كيفية حصول الحيوانات المختلفة على حاجاتها

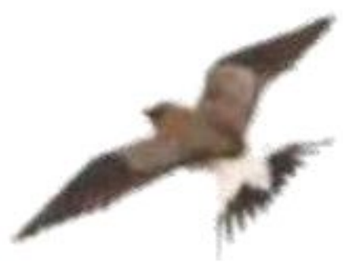

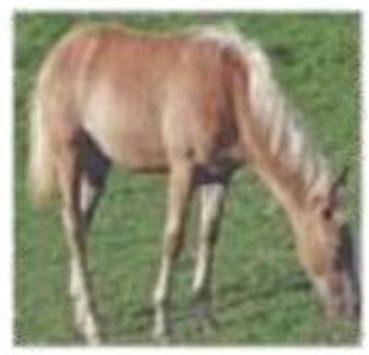

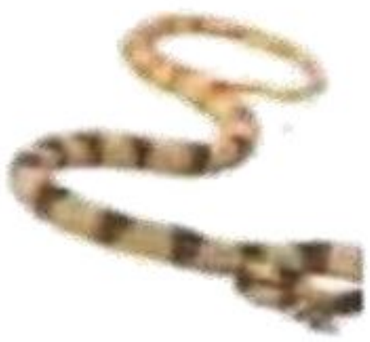

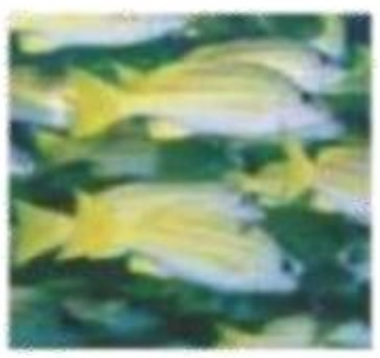

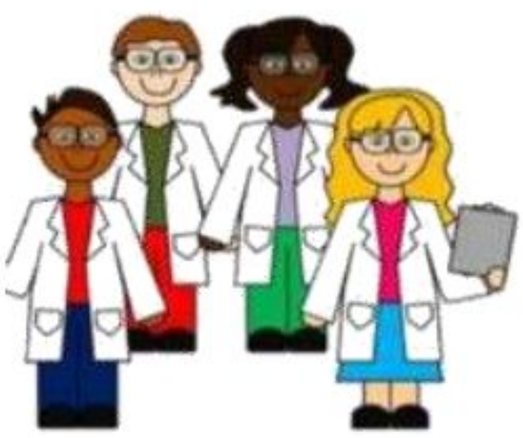

صل كل حيوان بطريقة تنقلُه:

السباحة

الركض

الزحف

الطيران

صل كل حيوان بغذائه المناسب :

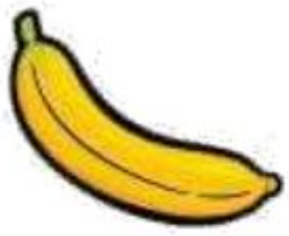

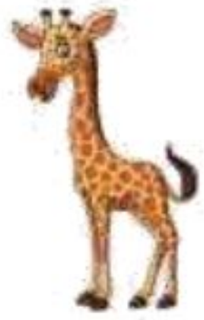

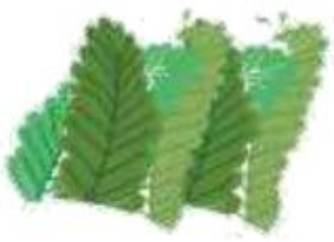

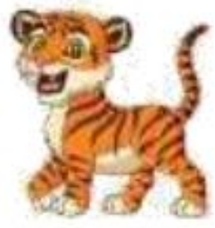

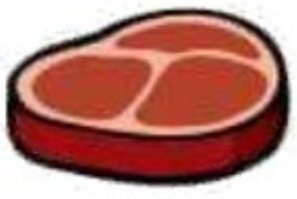

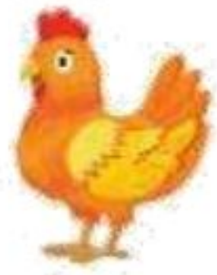

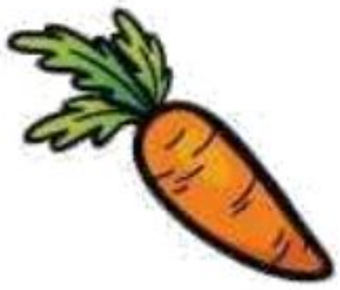

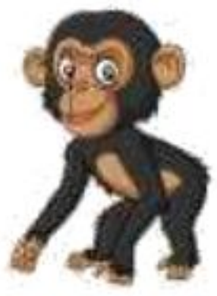

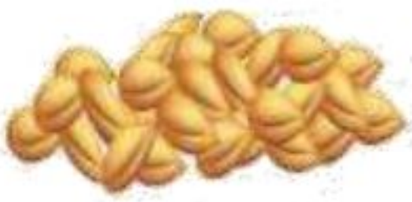

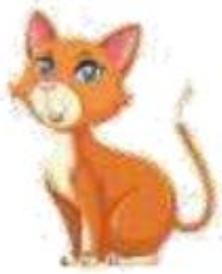

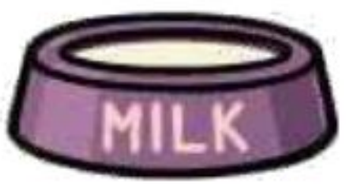

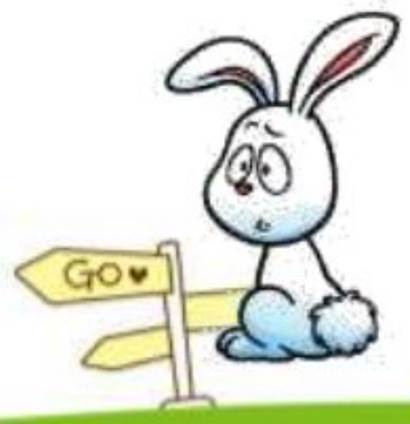

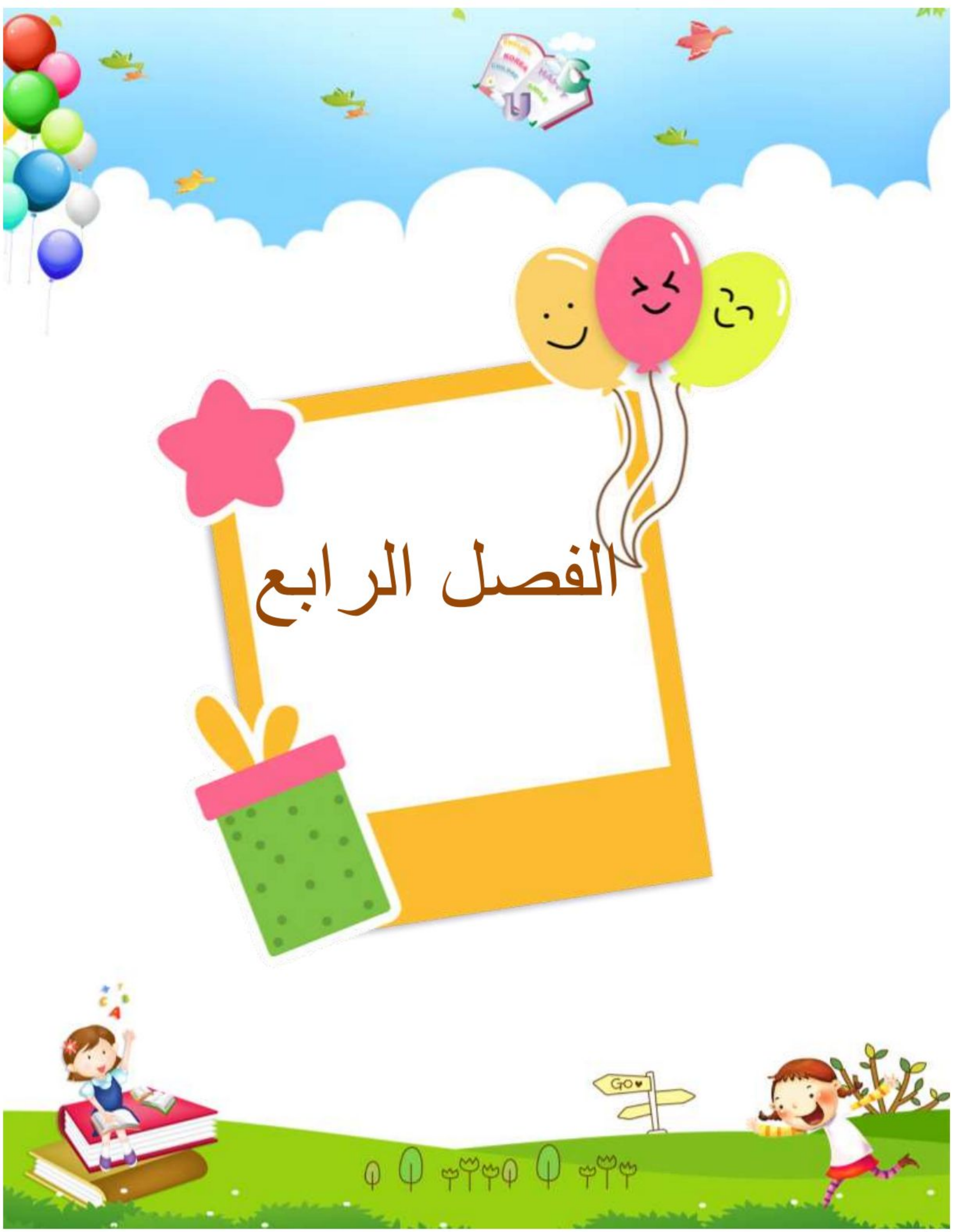
الفصل الرابع
GO

الدرس الأول: مواطن على اليابسة (٢)

يصف مواطن اليابسة

يتعرف مواطن اليابسة المختلفة

صل كل حيوان بالمنطقة التي يعيش فيها:

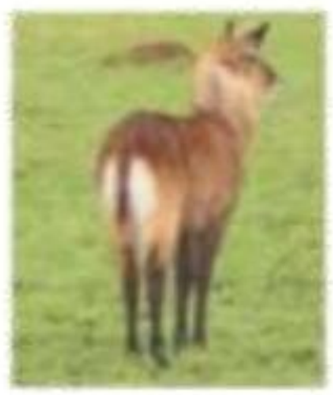

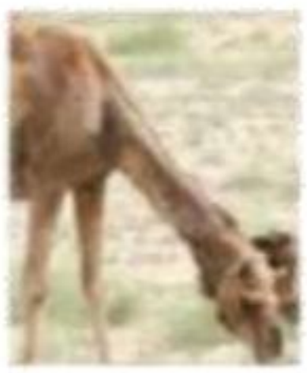

الصحراء

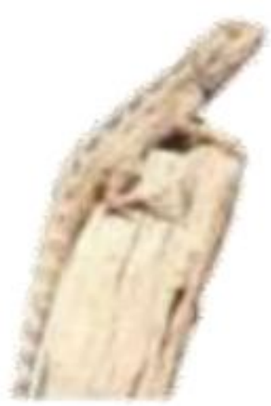

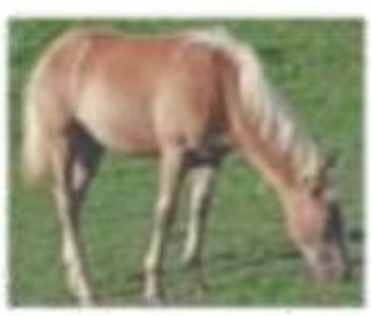

المنطقة العشبية

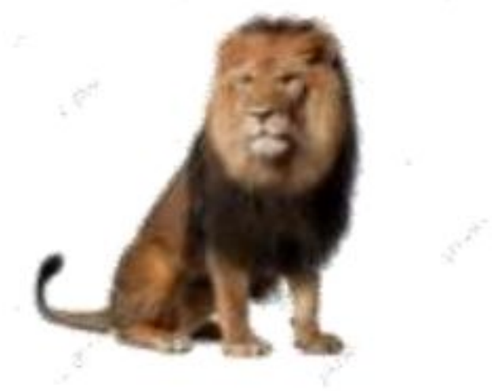

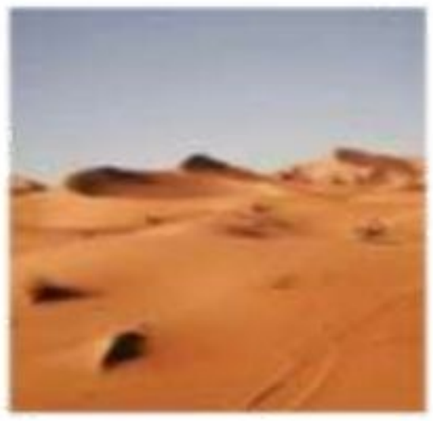

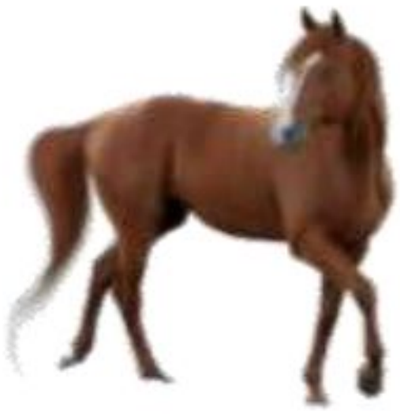

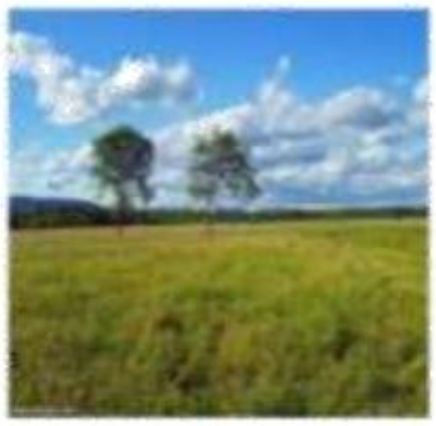

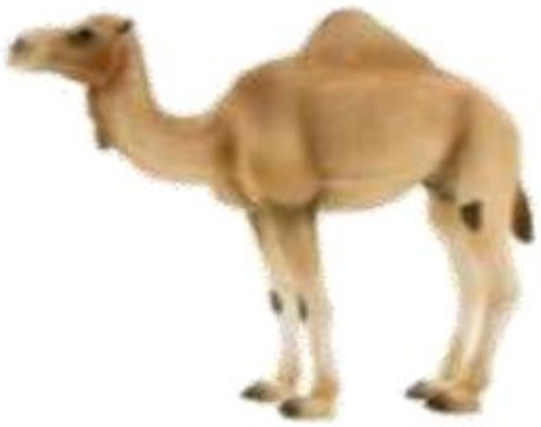

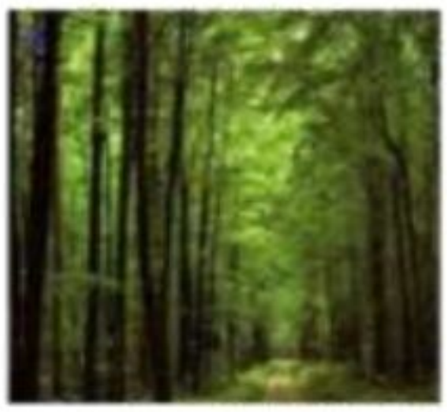

صل الحيوانات بأماكن عيشها:

المملكة العربية السعودية

وزارة التعليم

الإدارة العامة للتعليم بمنطقة .....

ملزمة وأوراق عمل مادة العلوم

الصف الاول الابتدائي

الفصل الدراسي الأول

إجابات

الاســـــم : .....

الفصل : .....

العلوم

سكرة الشمري

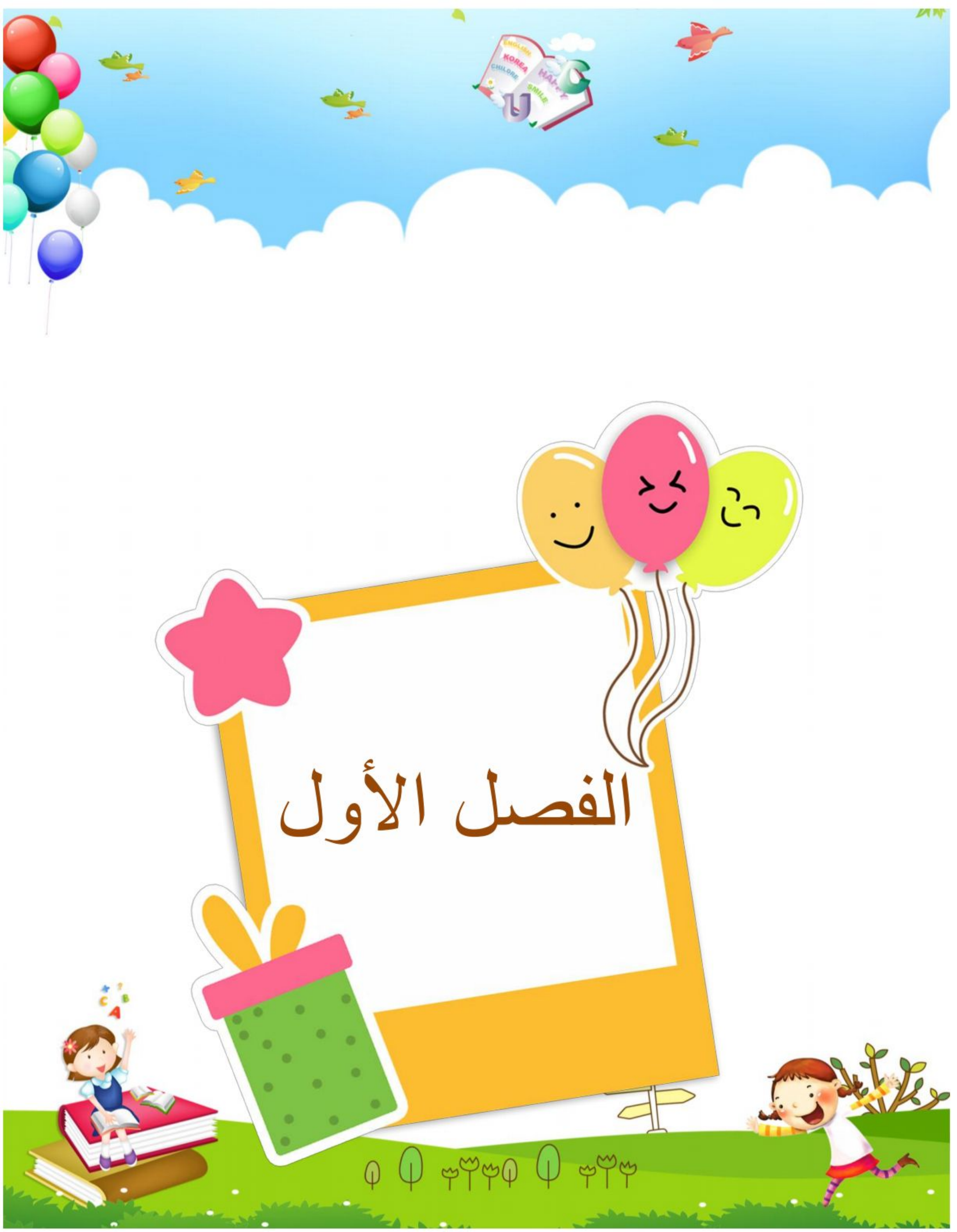
الفصل الأول

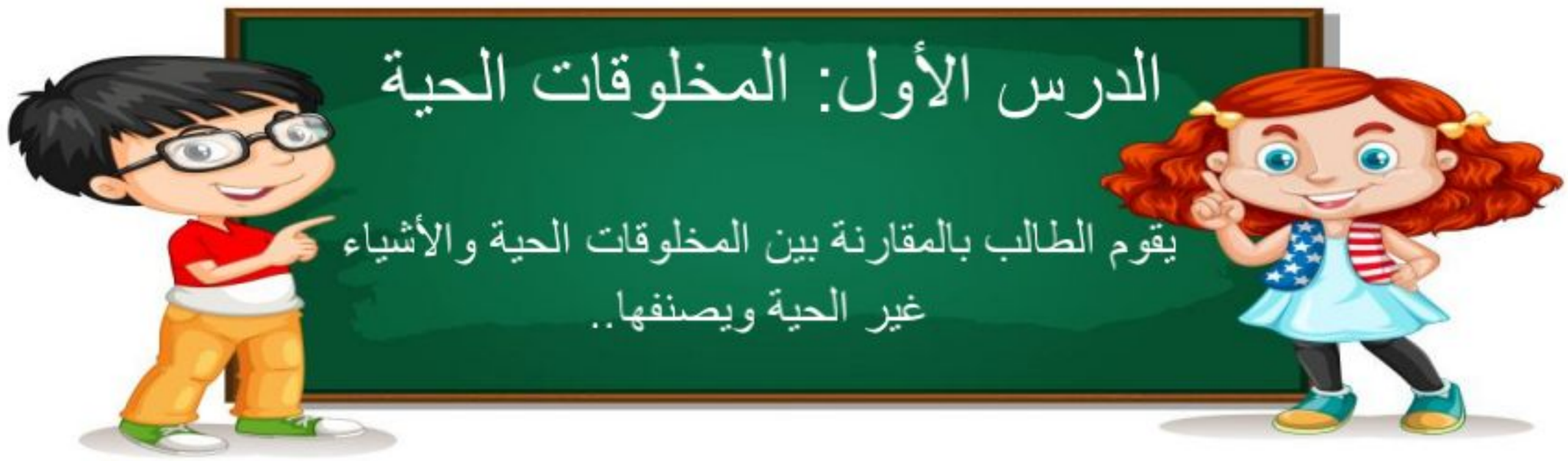

-أحوط المخلوقات الحية باللون الأزرق و الاشياء الغير حية باللون الأحمر:

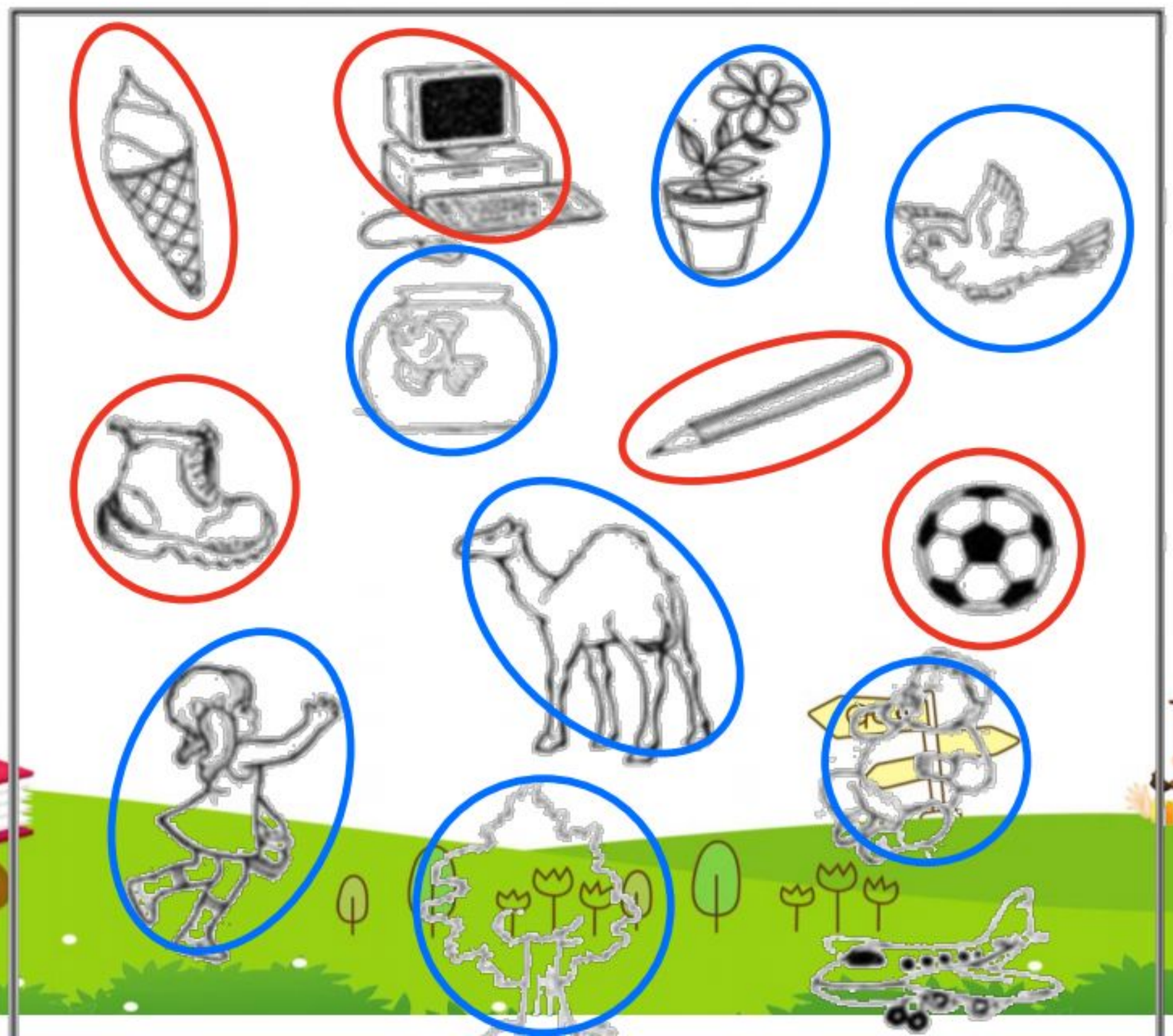

تعرف إلى الكائنات الحية

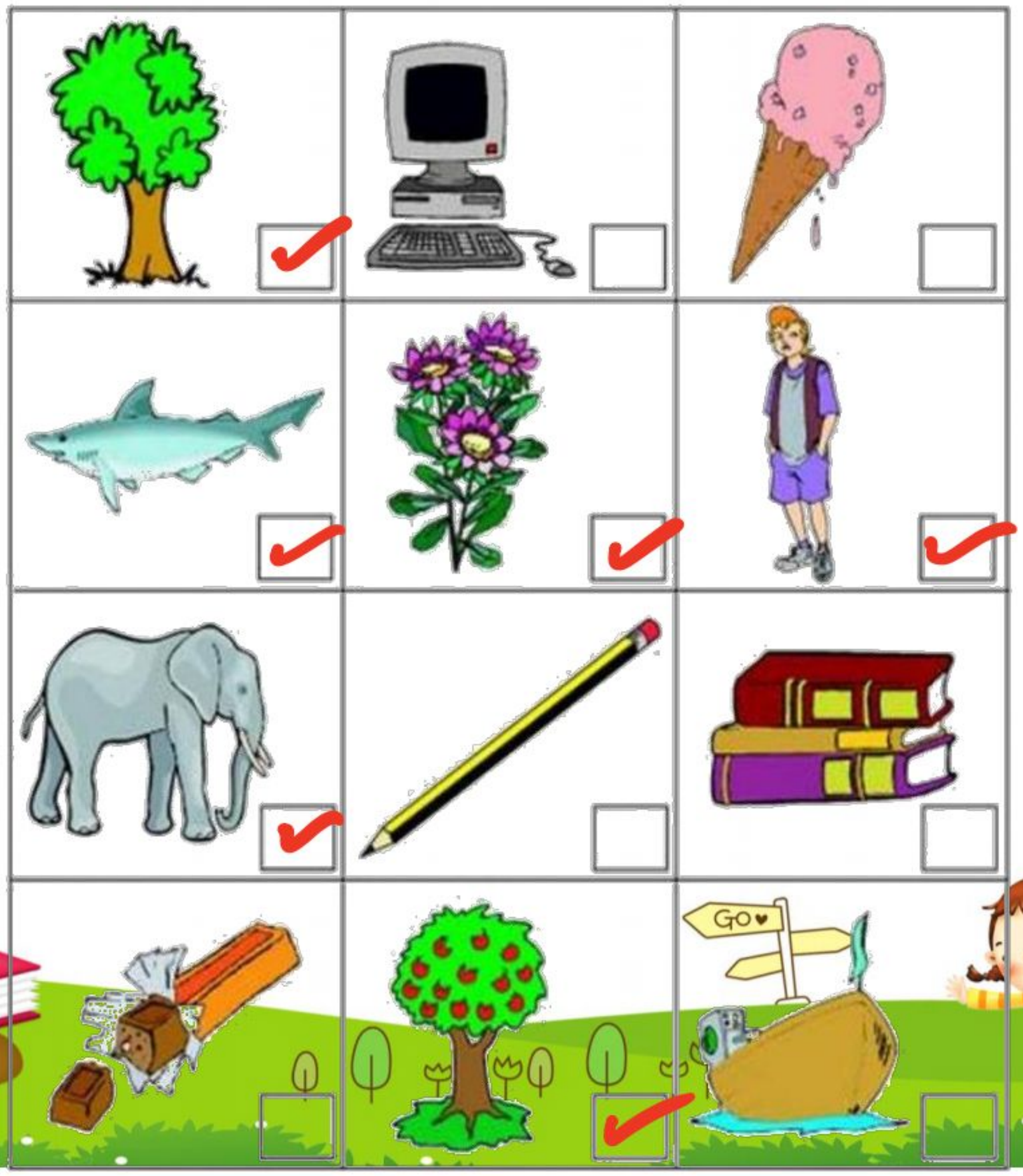

اختر الكائن الحي.

الدرس الأول : المخلوقات الحية ٢

اختر الجواب الصحيح:

١) كل مما يلى عبارة عن مخلوق حى إلا:

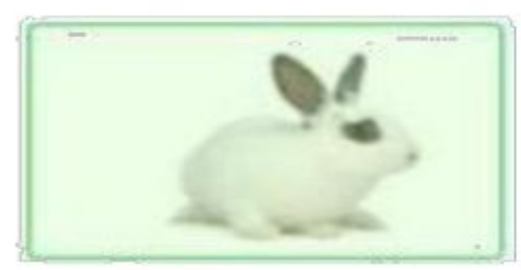
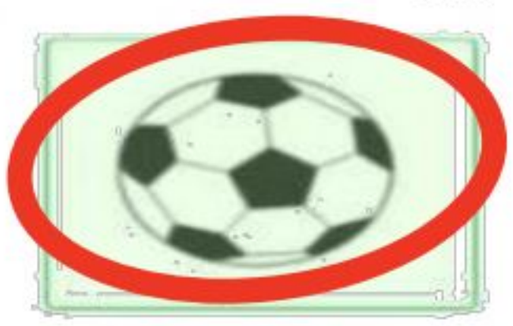
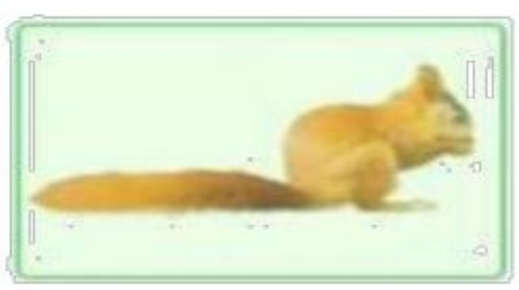

٢) أي مما يلي مخلوق

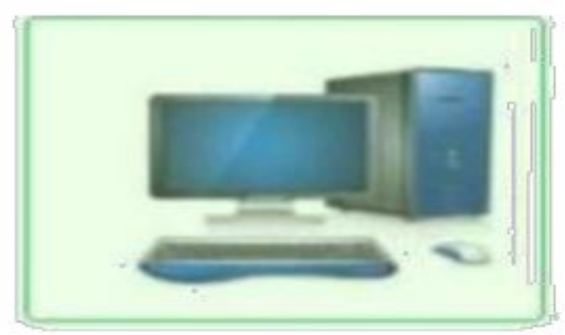
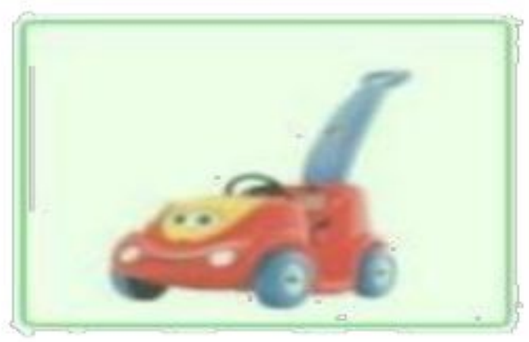
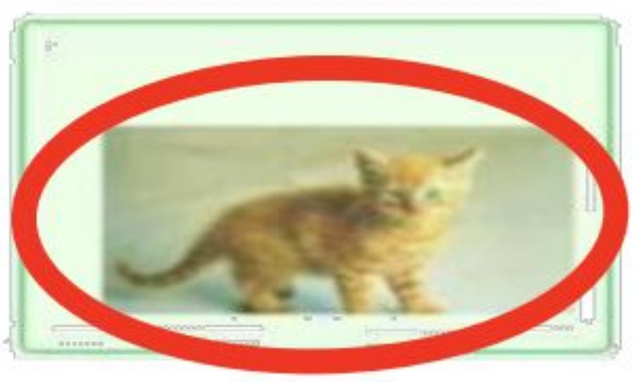

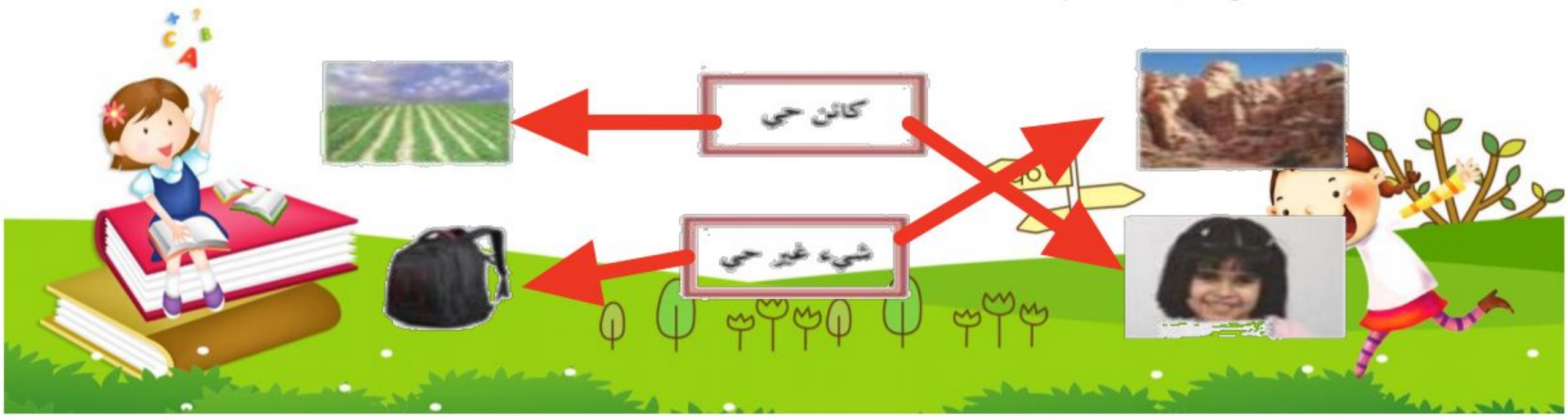

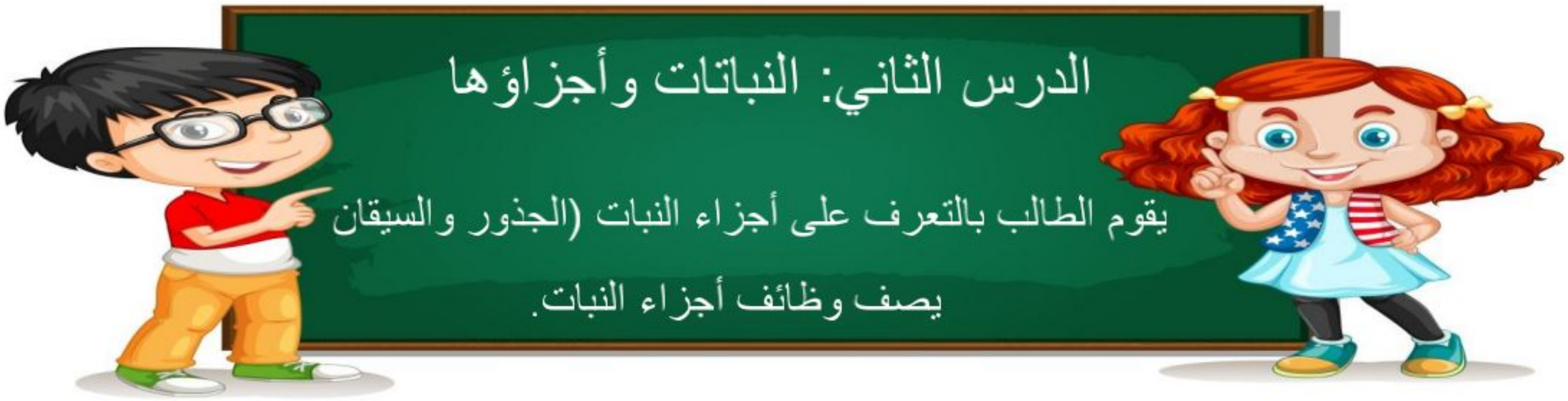

صل كل صورة بما يُناسبها:

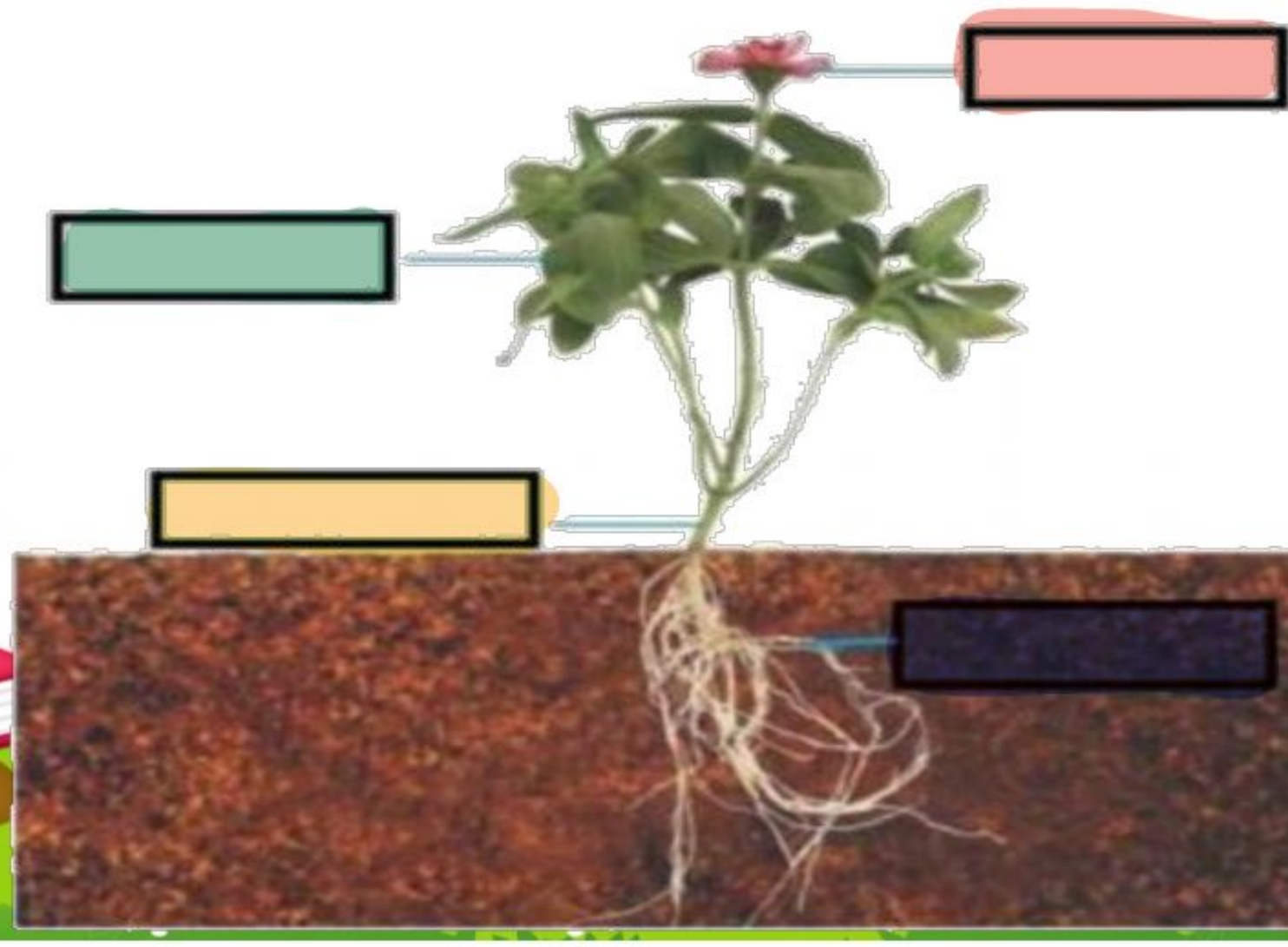

اصل المفردات في مكانها الصحيح :

الجذور	الأوراق	الساق	الأزهار

الدرس الثاني: النباتات وأجزاؤها (٢)

يقوم الطالب بالتعرف على أجزاء النبات (الجذور والسيقان

يصف وظائف أجزاء النبات.

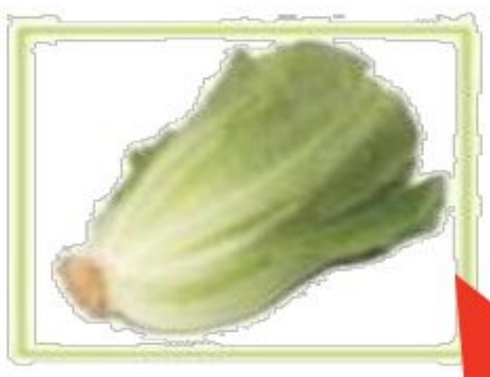

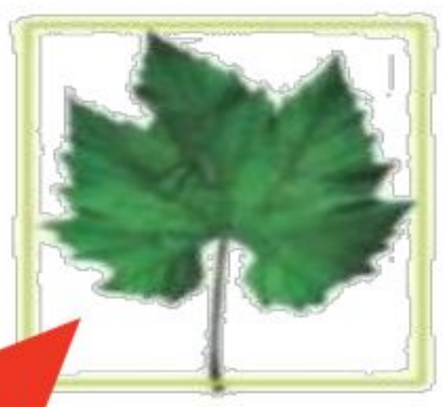

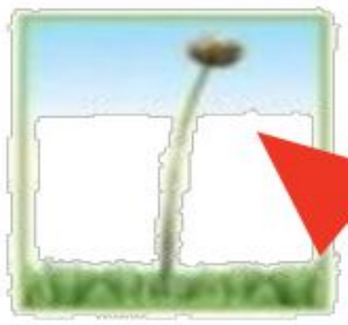

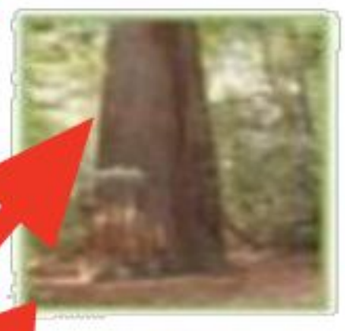

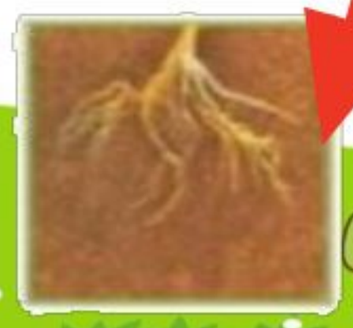

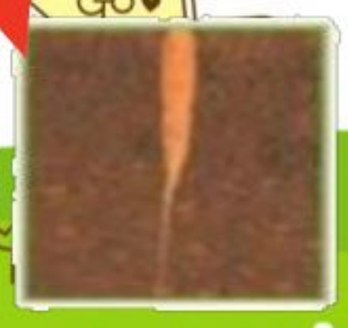

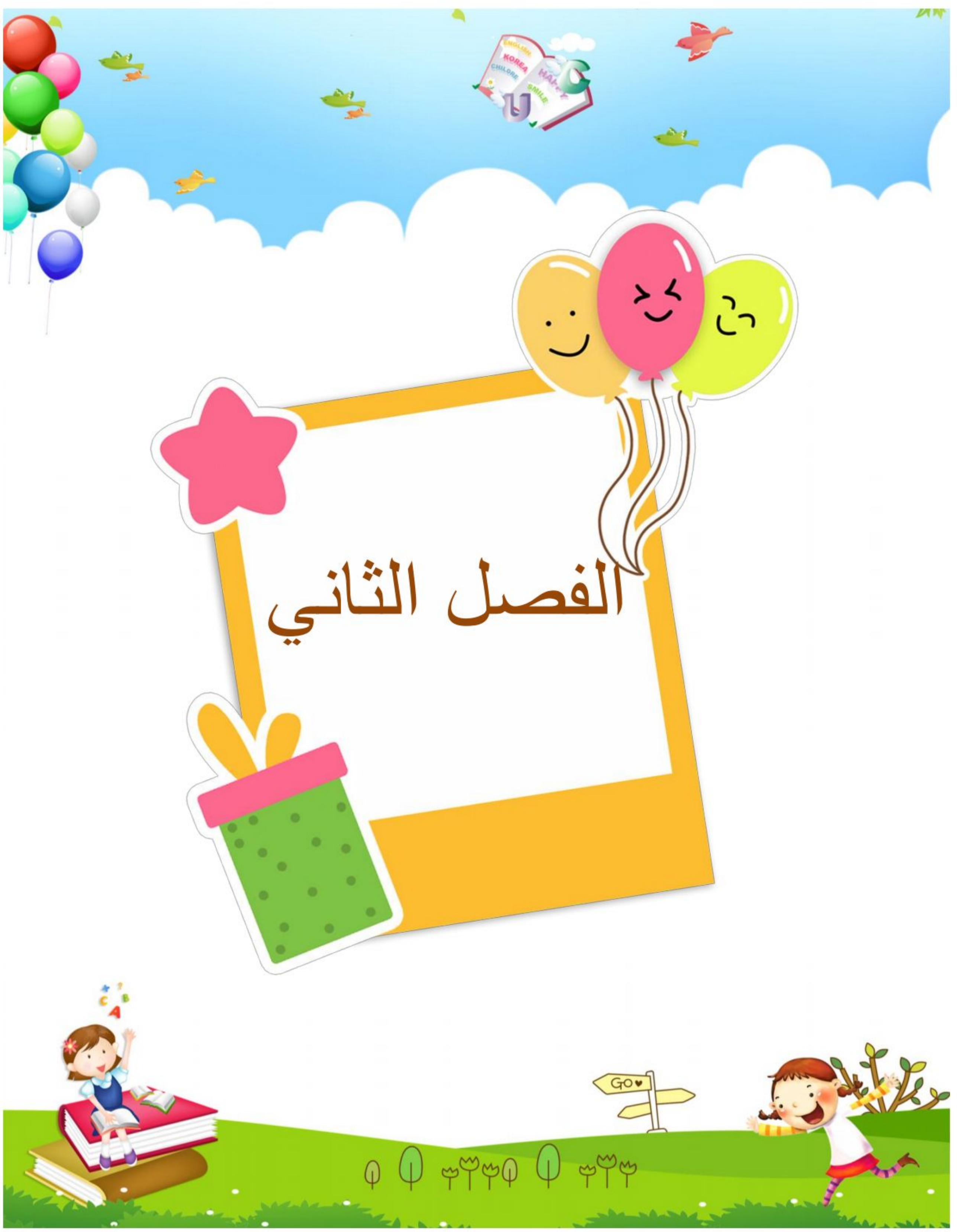

صل كل صورة بما يُناسبها:

جُذُور

أوراق

ساق

الفصل الثاني
GO

الدرس الثالث: نمو النباتات

يوضح أهمية الثمار والأزهار للنباتات

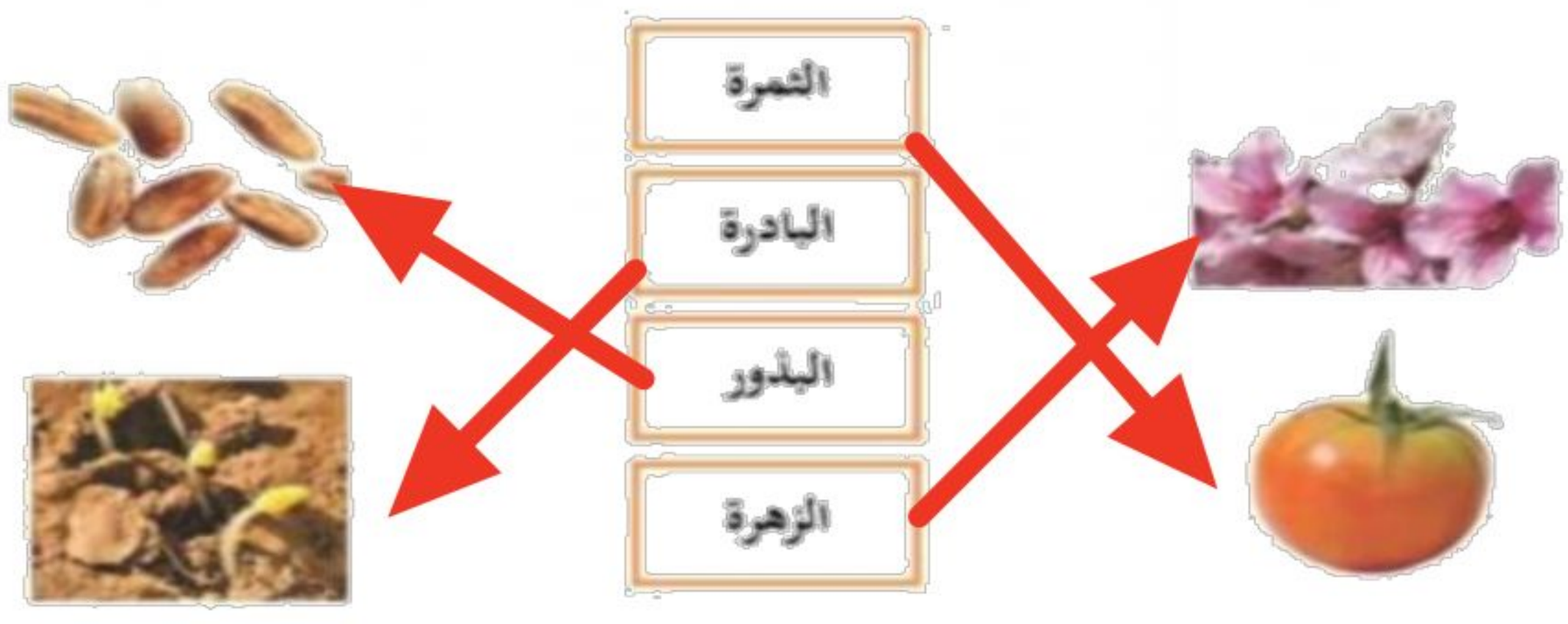

صل بين الصورة والكلمة المناسبة لها:

ضع علامة (صح) أمام العبارة:

١.جزء النبات الذي يحمي البذور — الثمرة ✓

٢. تنبُت البذرة ثم تنمو وتكون — نبات ✓

٣. جزء النبات الذي ينبُت، ثم ينمو ليصير نباتاً جديداً — البذره ✓

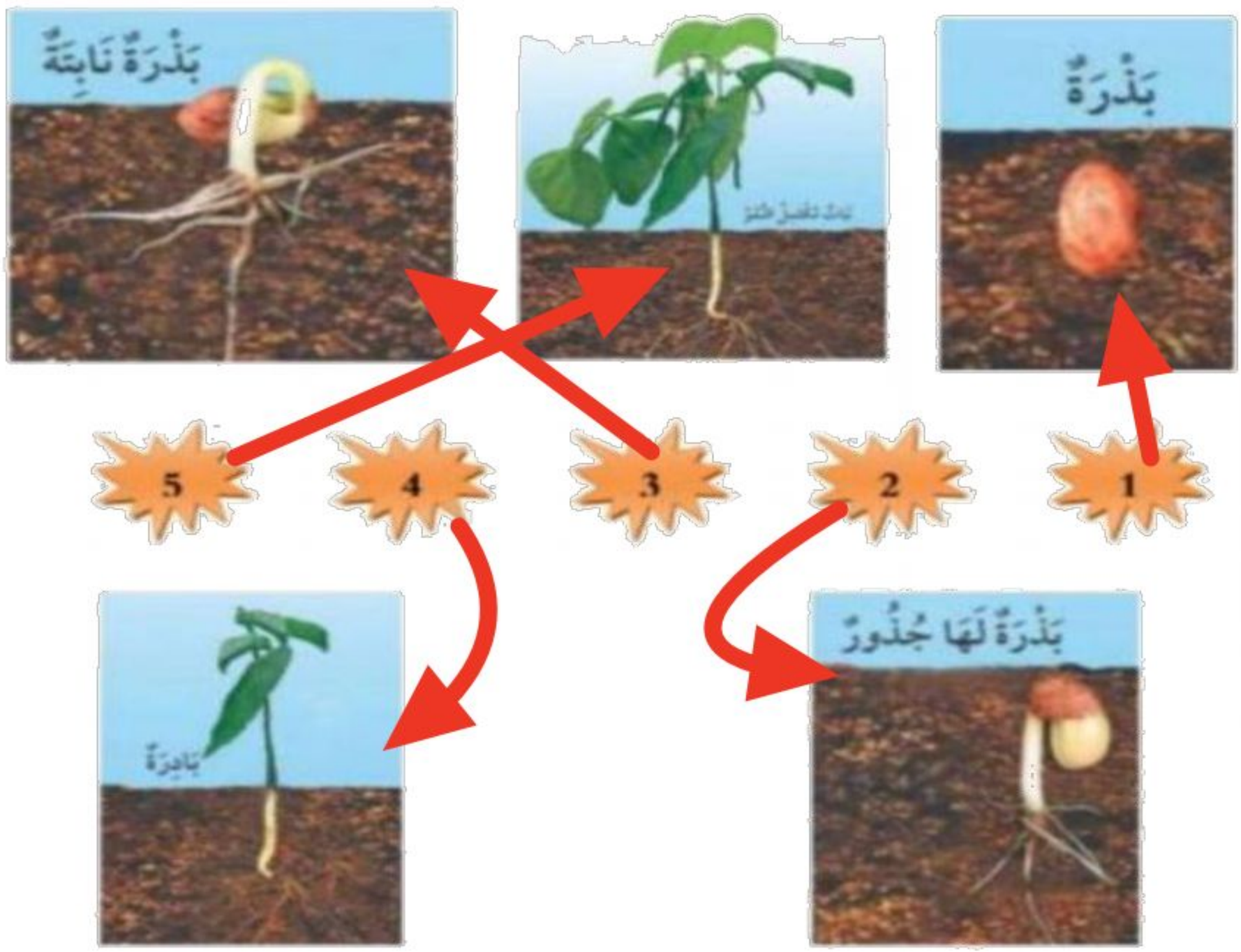

صل كل مرحلة من مراحل حياة نبات الفاصولياء بالرقم المناسب:

هيا يا صغيري رتب مراحل نمو النبات

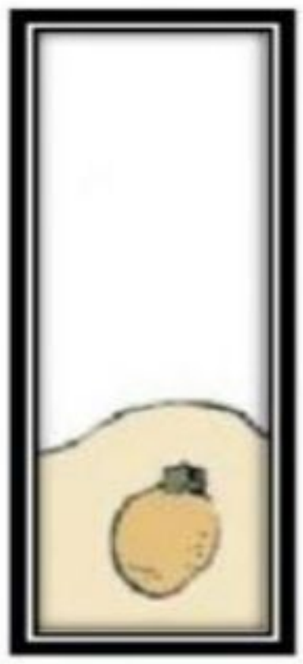

١

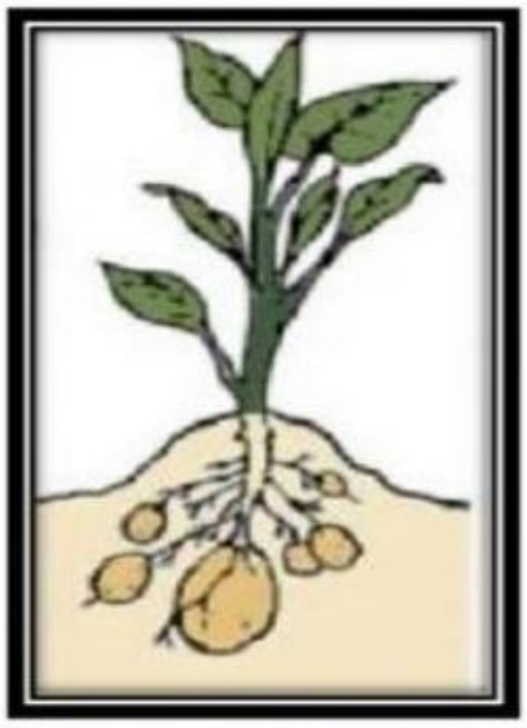

٣

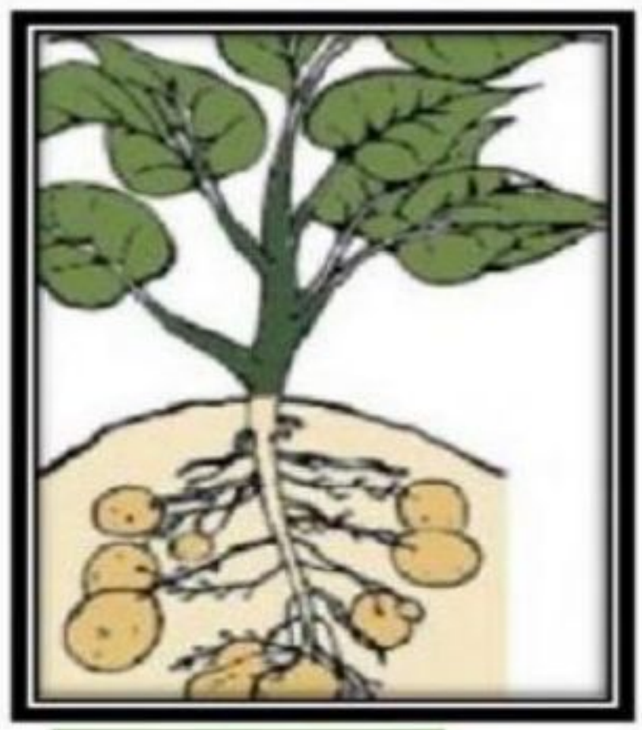

٤

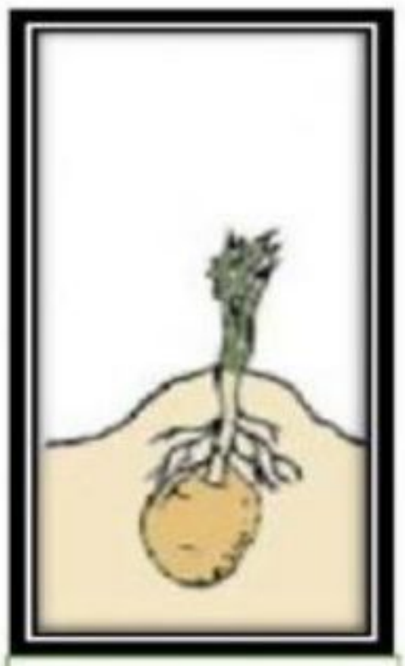

٢

الدرس الرابع:تعيش النباتات في أماكن كثيرة

يقوم بوصف كيف يُمكن للنبات أن يعيش في أماكن كثيرة

يقوم بوصف بيئة الغابة ، وبيئة الصحراء أيضاً

اختار الإجابة الصحيحة:

١.موطن تنمو في أشجار كثيرة وطويلة (الغابة – الصحراء – البحيرة)

٢. موطن تعيش فيه الجمال (الغابة – الصحراء – البحيرة)

٣. منطقة واسعة فيها أعشاب كثيرة (الغابة - الصحراء – البحيرة)

صل بين الصورة والكلمة المناسبة لها:

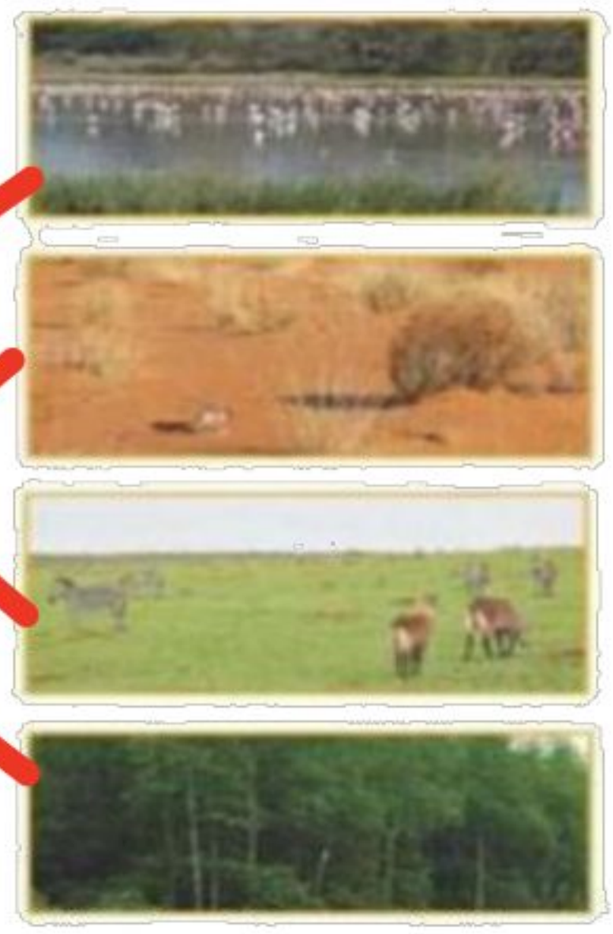

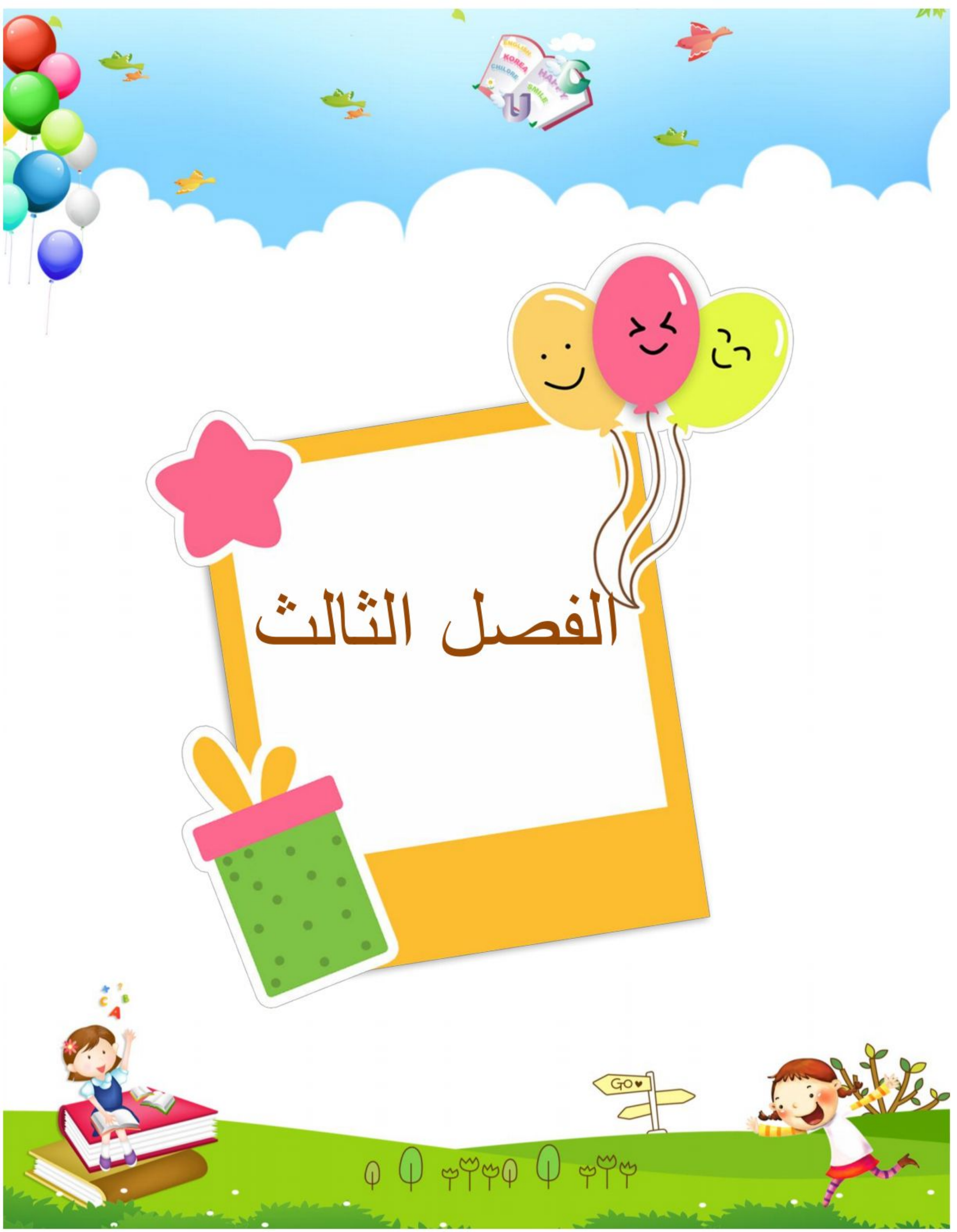

المنطقة العشبية

الغابة

البحيرة

الصحراء

الفصل الثالث

الدرس الخامس: أنواع الحيوانات

يرى أنواع متعددة من الحيوانات ويقوم بوصفها

يشرح أوجه التشابُه والاختلاف بين الحيوانات

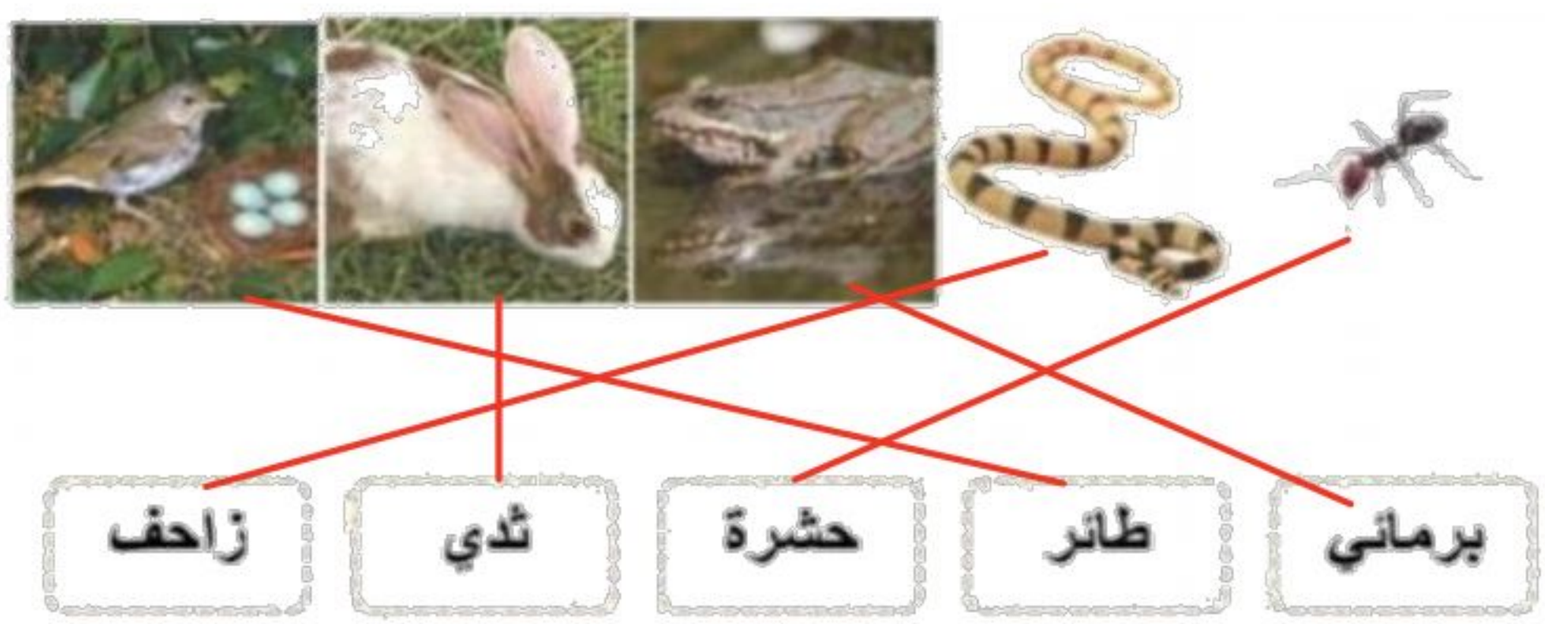

صل بين الصورة والكلمة المناسبة:

اختار الجواب الصحيح:

١. حيوانات لها زعانف تعيش في الماء. (الثدييات – الطيور – الأسماك)

٢.

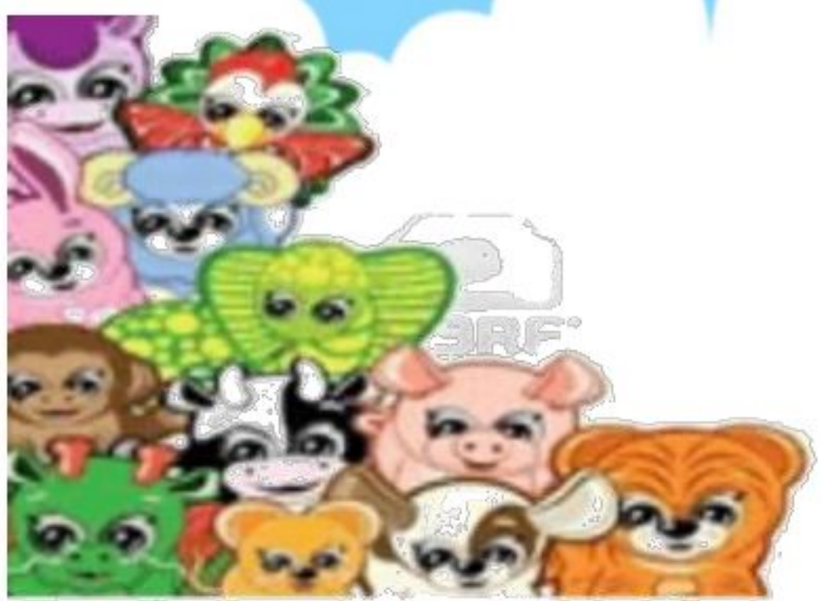

العناكب من الحشرات (صح – خطأ).

السؤال الأول ضع علامة (√) أو (X) أما العبارات التالية

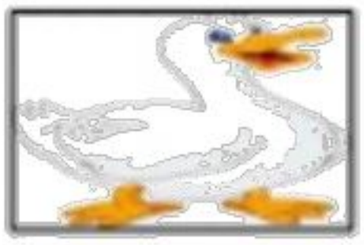

تحتاج الطيور إلي الخياشيم لتأكل (X)

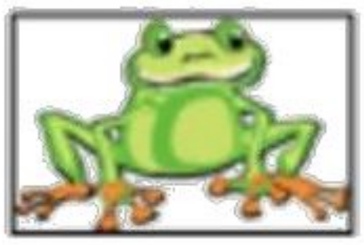

البرمائيات لها جلد ناعم ورطب (✓)

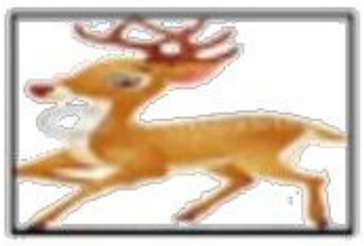

يغطي أجسام بعض الثدييات شعر (✓)

السؤال الثاني : ضع دائرة حول الحيوان الذي يغطي جسمه ريش

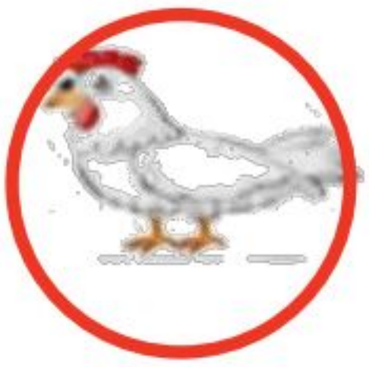

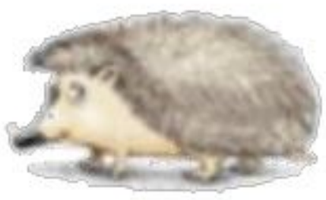

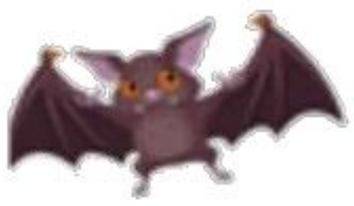

الدرس السادس: الحيوانات وحاجاتها

يستطيع الربط بين شكل أسنان الحيوان والطعام المناسب لتناوله

يستطيع تصنيف الحيوانات بناء على نوع طعامها

صل كل حيوان مع نمط غذائه:

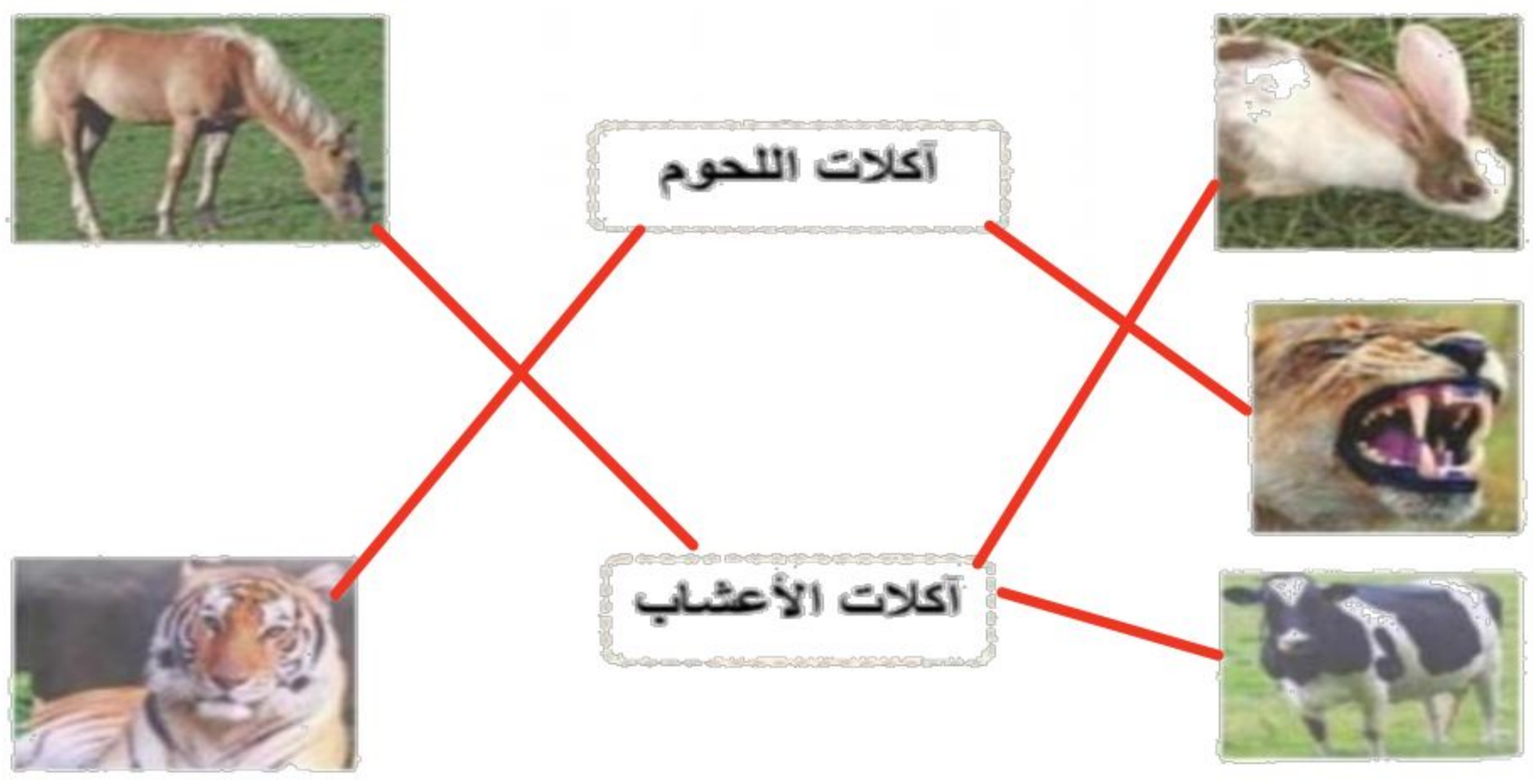

اختار الجواب الصحيح:

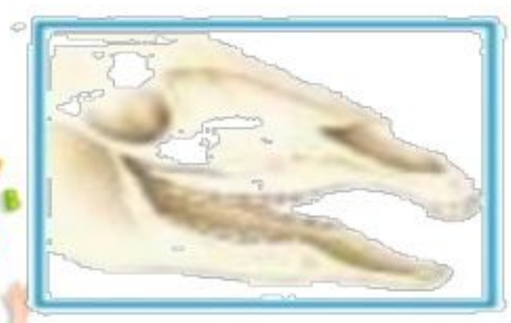

١. عثر أحمد على جمجمة حيوان في البرية:

تعود هذه الجمجمة لحيوان: (آكلات الأعشاب – آكلات

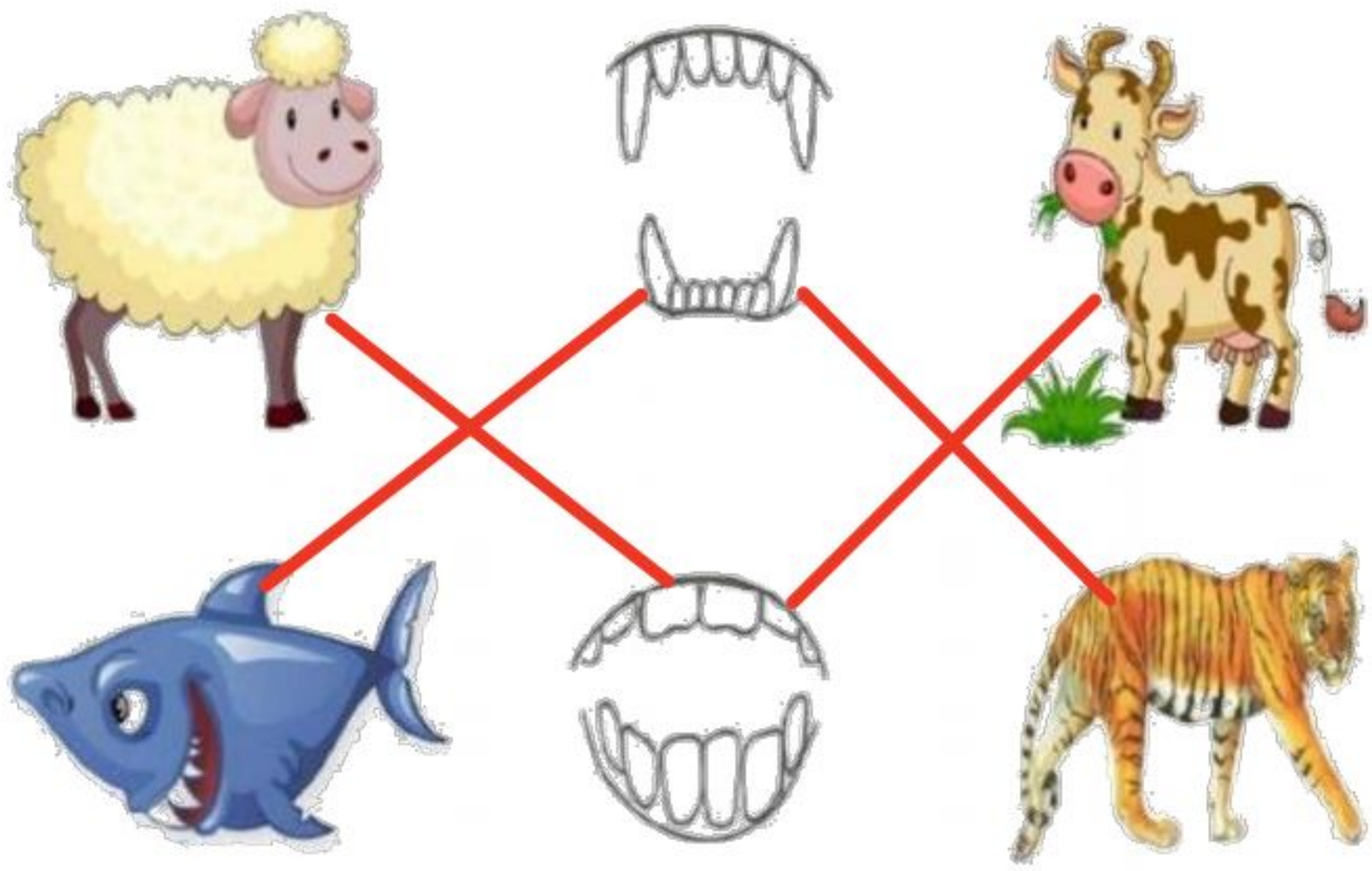

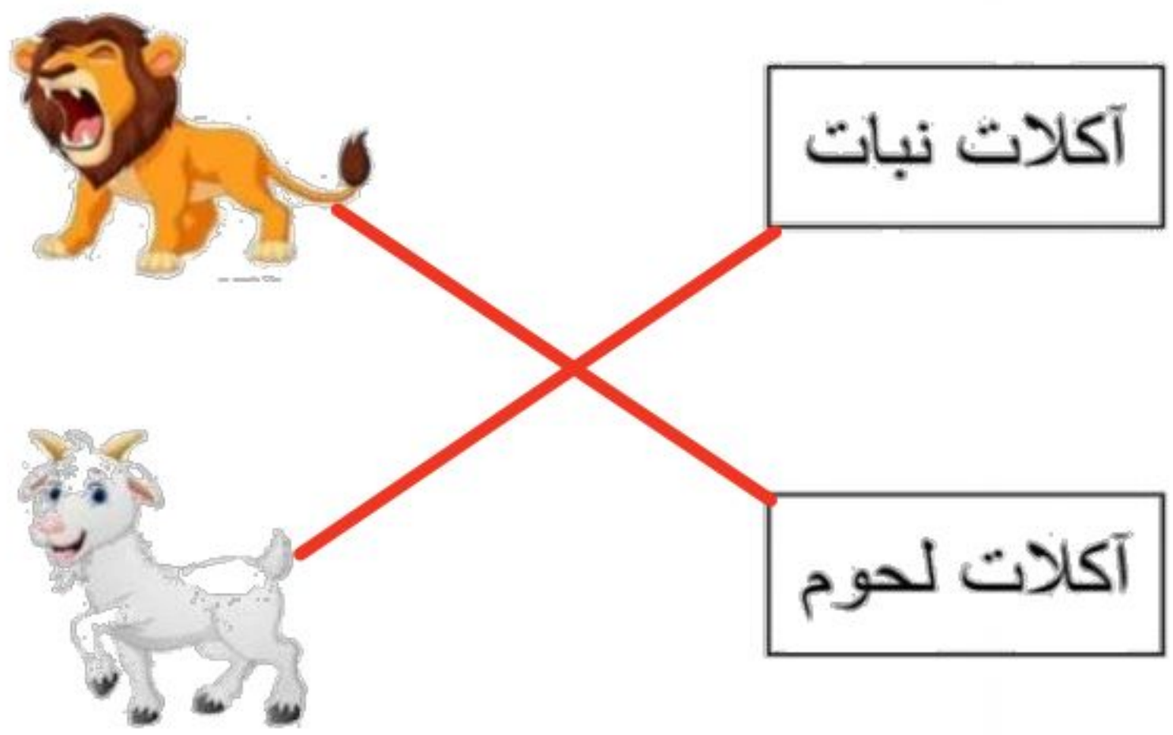

صل الحيوان مع الأسنان المناسبة له:

الدرس السادس: الحيوانات وحاجاتها (٢)

يشرح كيفية حصول الحيوانات المختلفة على حاجاتها

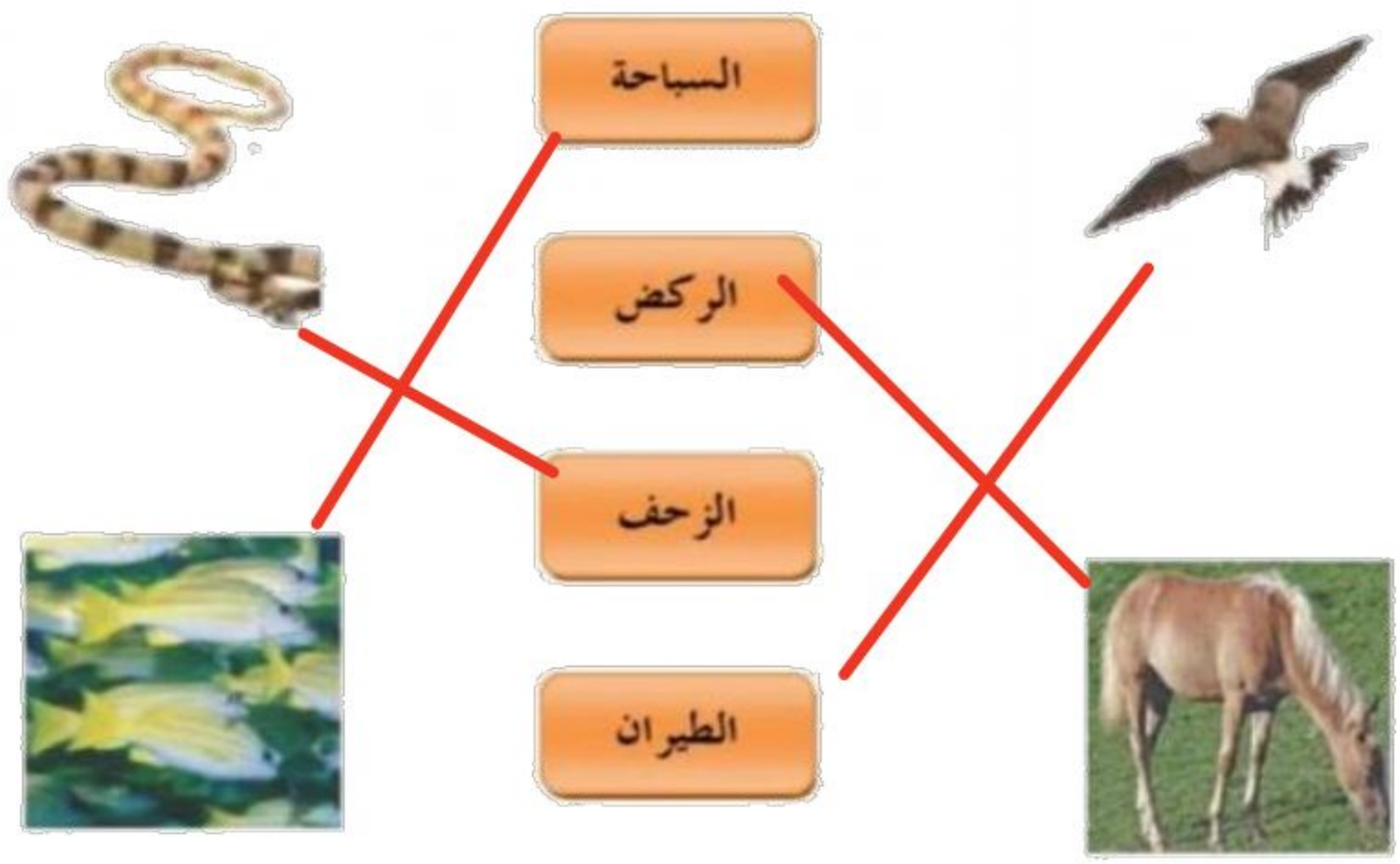

صل كل حيوان بطريقة تنقلُه:

صل كل حيوان بغذائه المناسب :

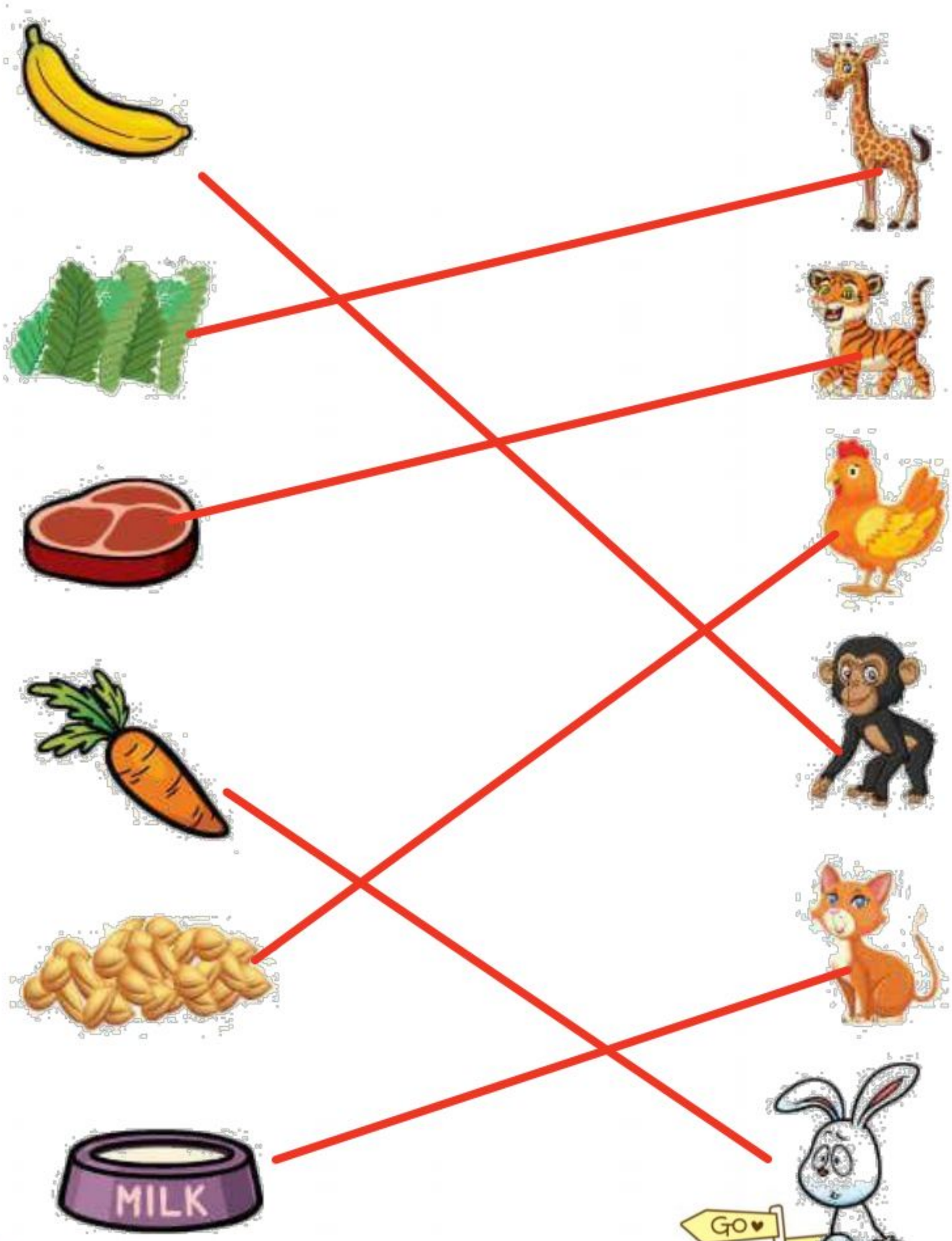

الفصل الرابع

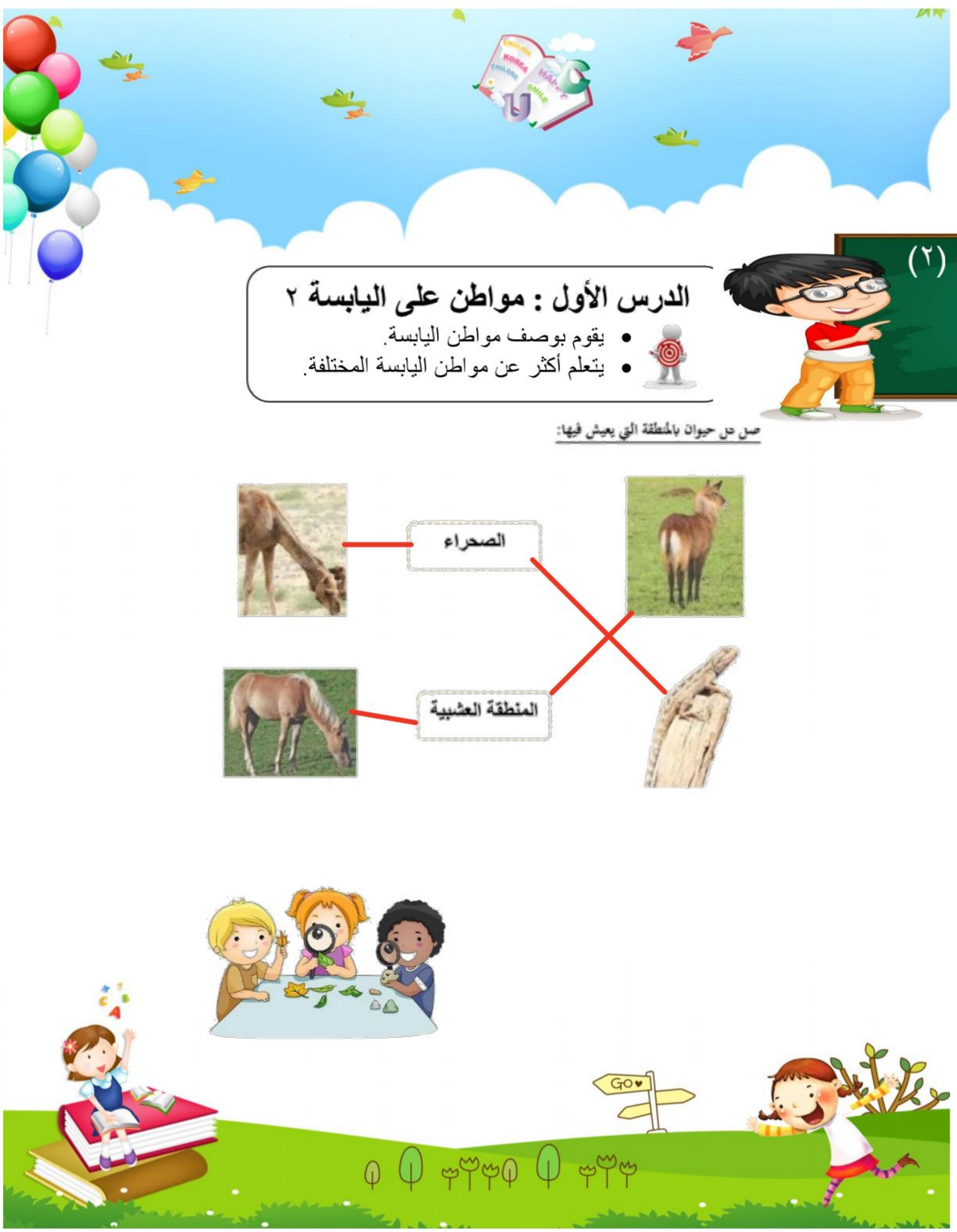

(٢)

الدرس الأول : مواطن على اليابسة ٢

- يقوم بوصف مواطن اليابسة.
- يتعلم أكثر عن مواطن اليابسة المختلفة.

صل كل حيوان بالمنطقة التي يعيش فيها:

الصحراء

المنطقة العشبية

صل الحيوانات بأماكن عيشها:

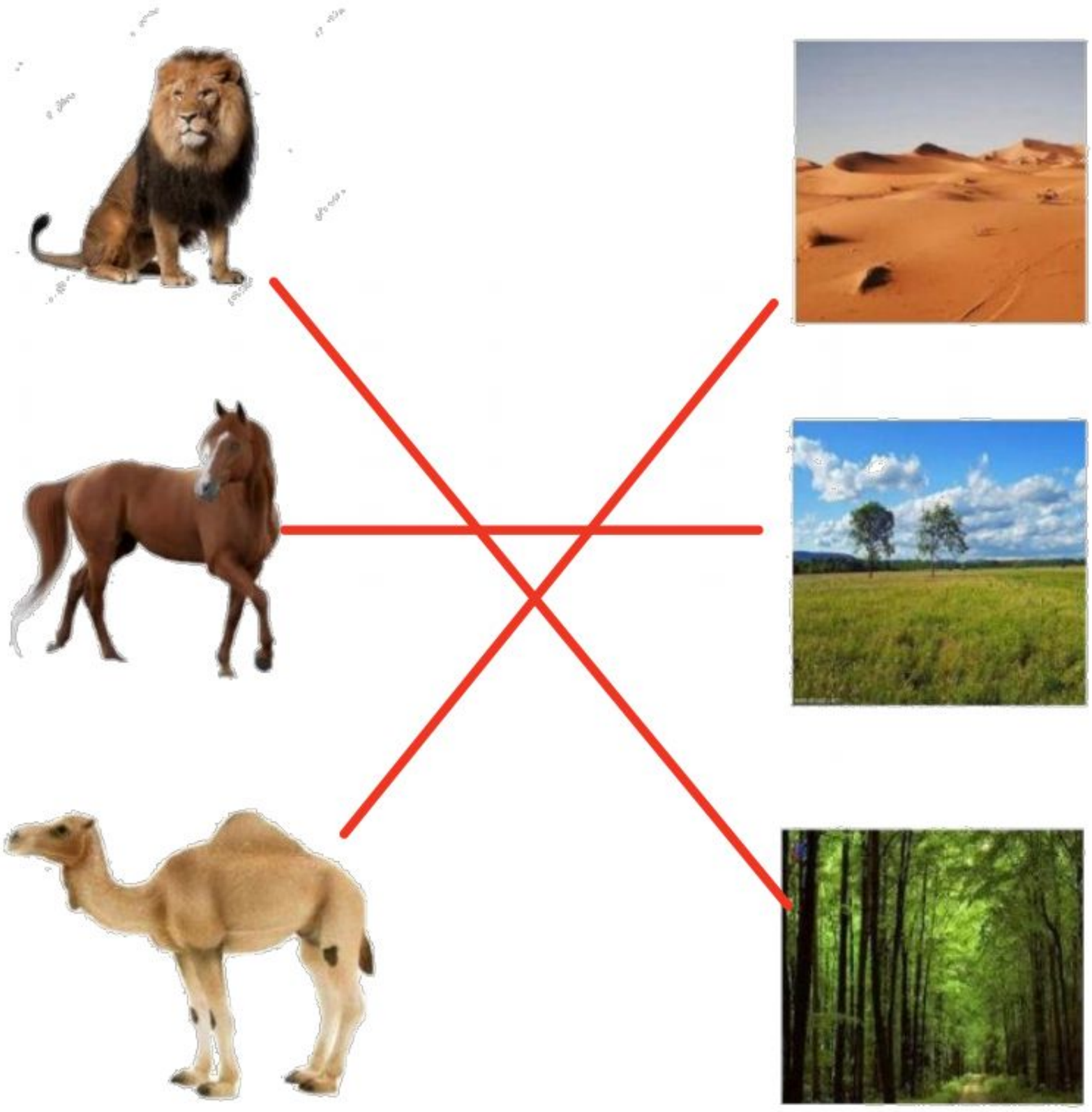